CBS

Colegio Bautista Shalom

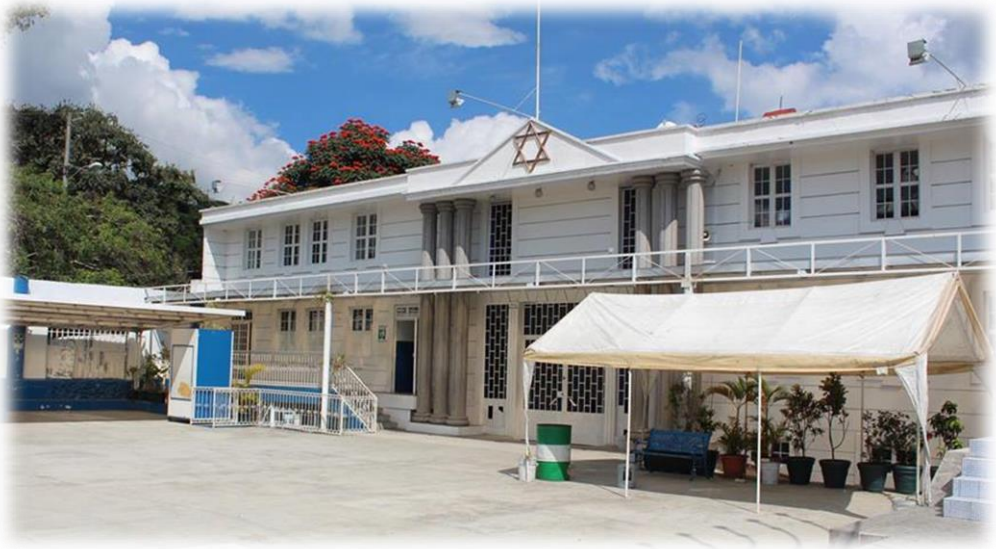

Primero Primaria

Primer Bloque

Nombre:

_____

Sección: _____ **Clave:** _____

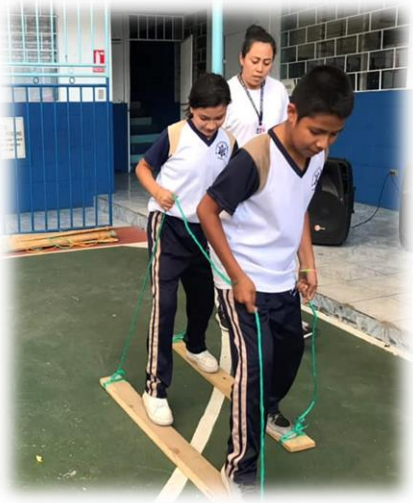

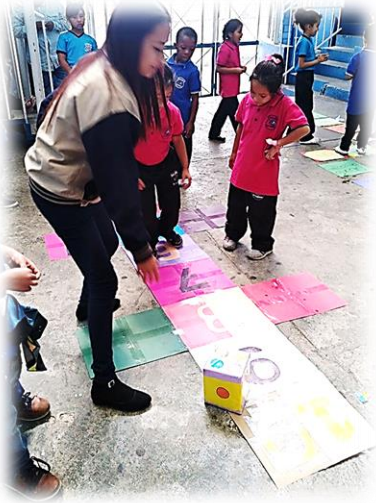

Matemática

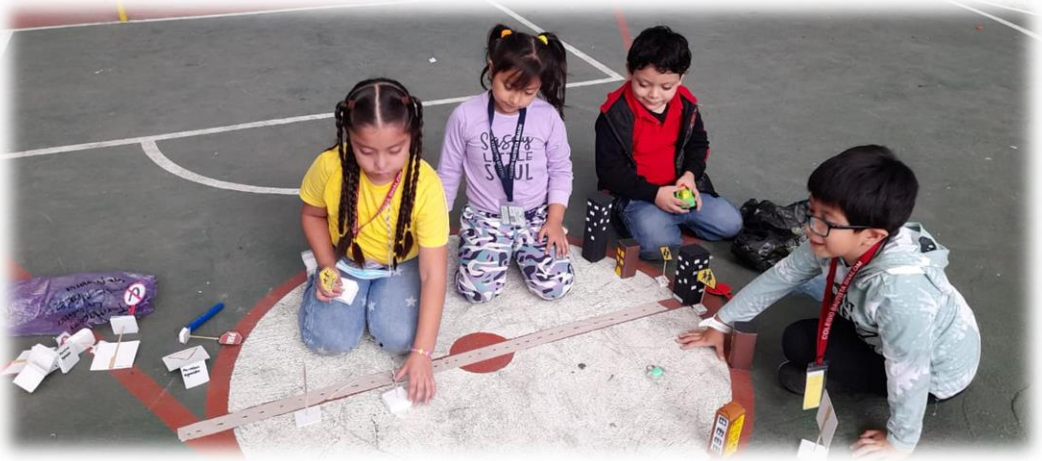

Relaciones espacio – tiempo
Conjuntos
Números

Adentro - afuera

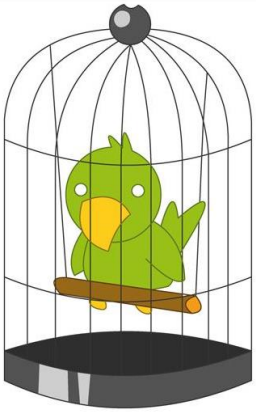

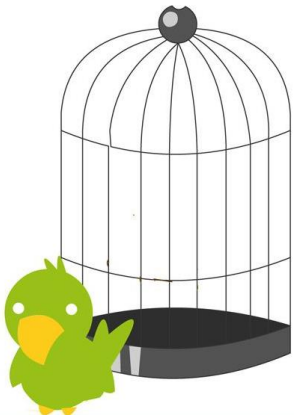

Adentro *Afuera*

1.

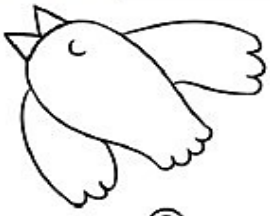

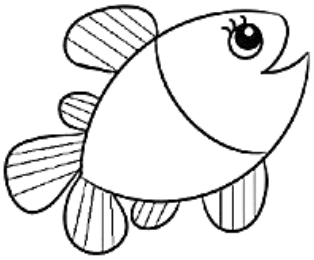

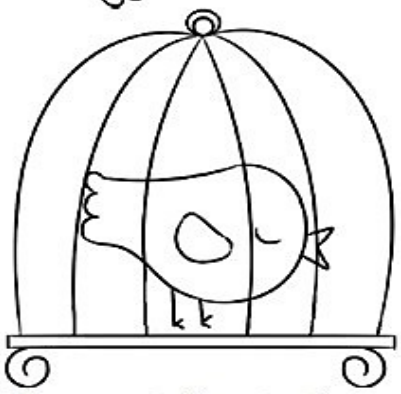

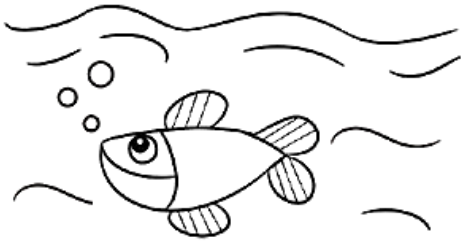

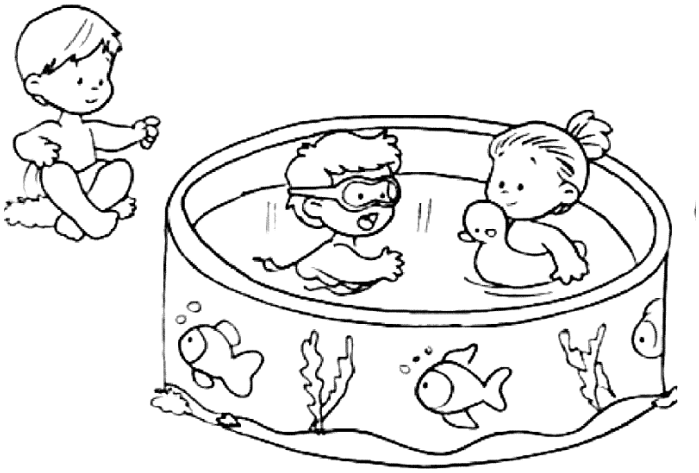

Colorea las figuras que están adentro. Marca con una "X" las que están afuera.

2.

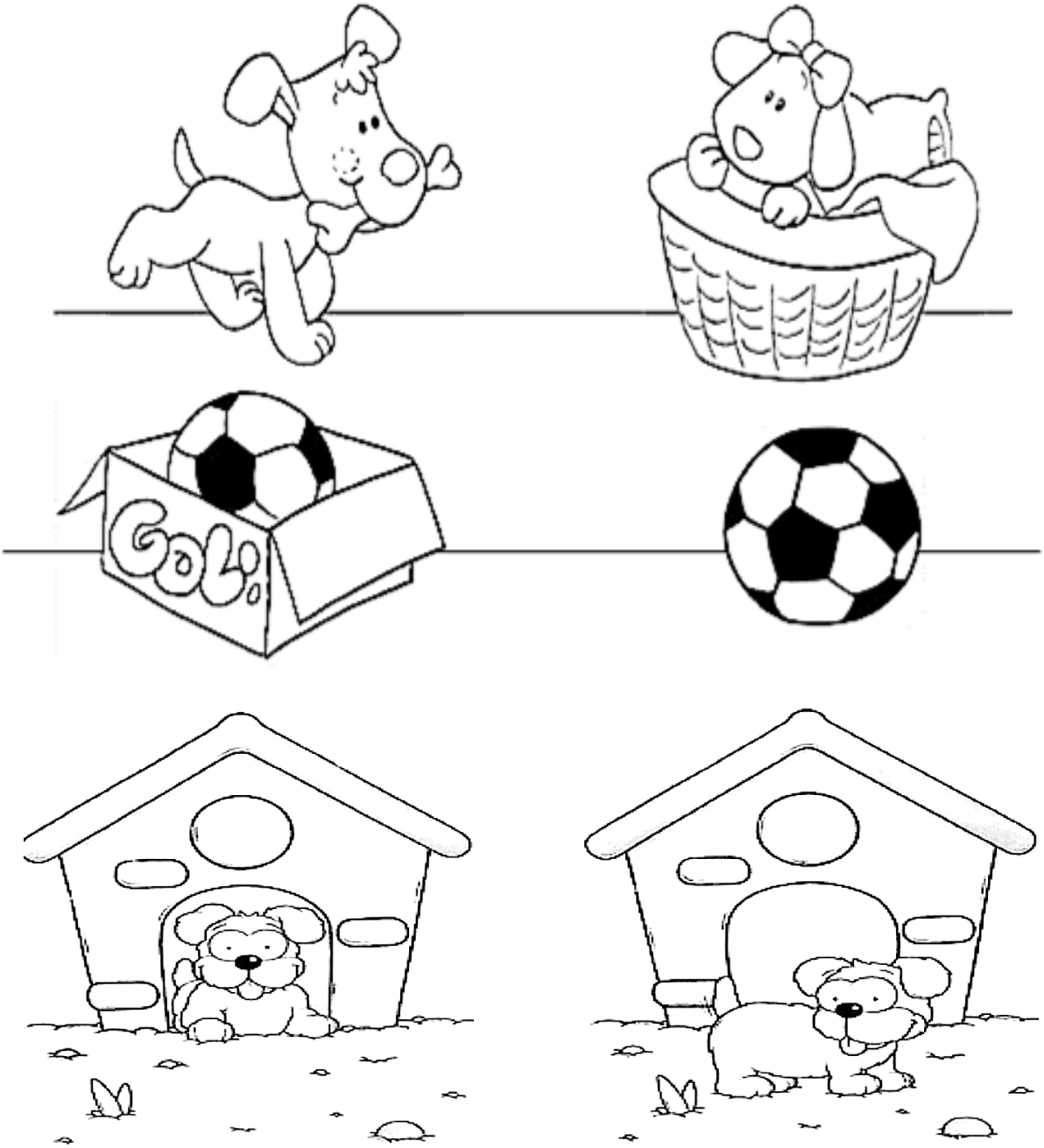

Colorea solamente las imágenes que están afuera.

Punteo

Autoevaluación				**Total:**
	Actividades 1 y 2	pts		
	Actividades 3 y 4	pts		
	Puntualidad	pts		

En el cuaderno: Ilustra dos ejemplos de ***afuera*** y dos de ***adentro.***

Adelante - Atrás

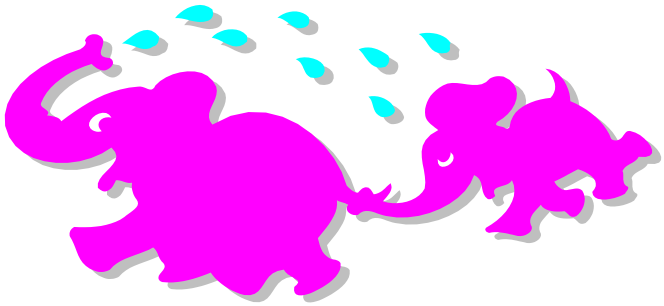

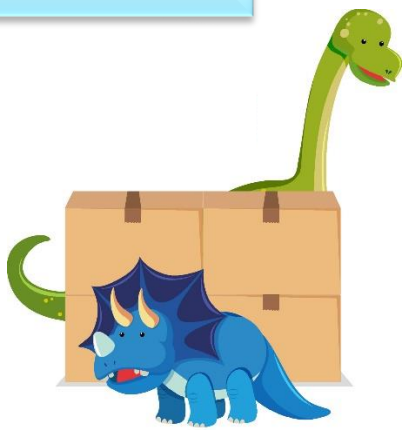

1.

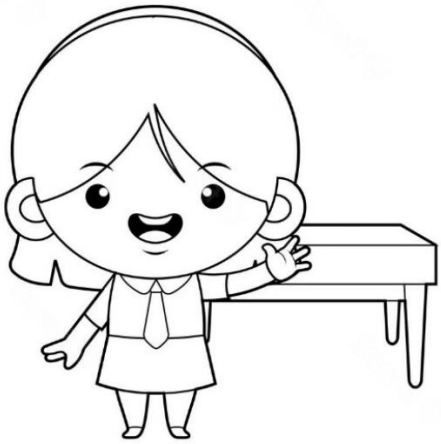

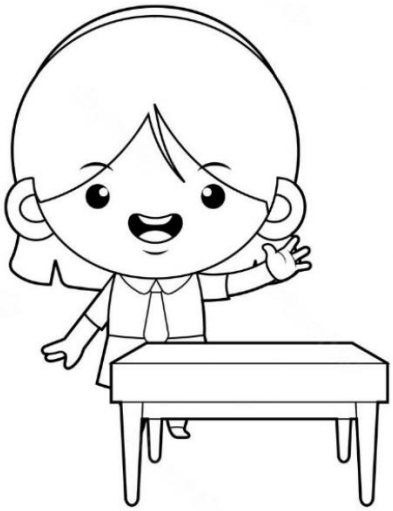

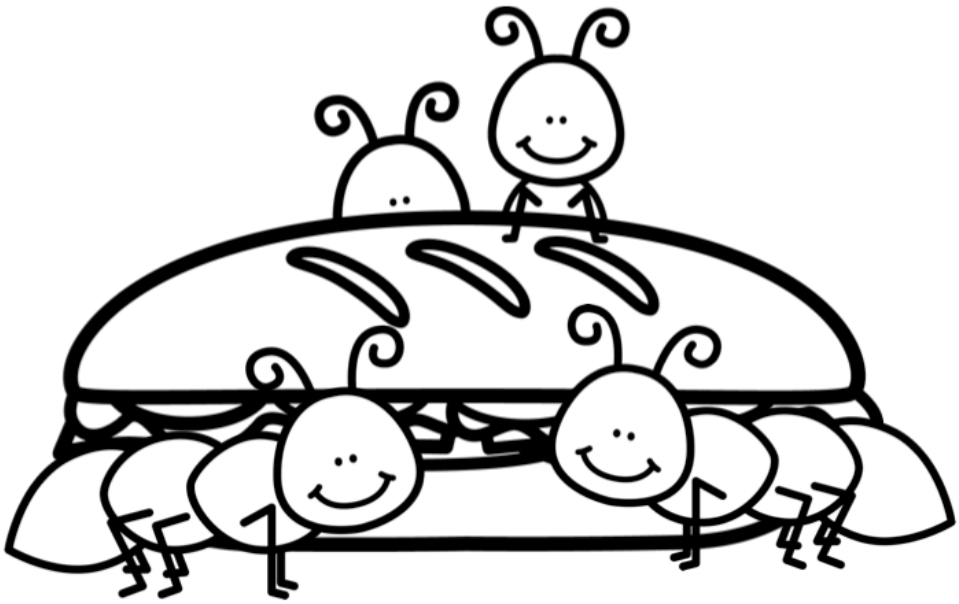

Circula la figura que está delante, marca con una "X" la que está atrás. Colorea.

En el cuaderno: Ilustra dos ejemplos "***adelante*** y ***atrás*".**

Izquierda - derecha

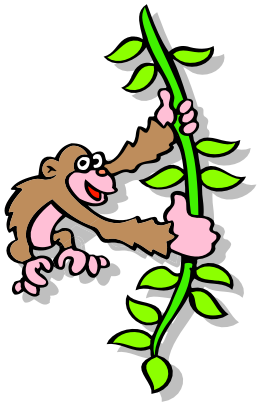

Izquierda

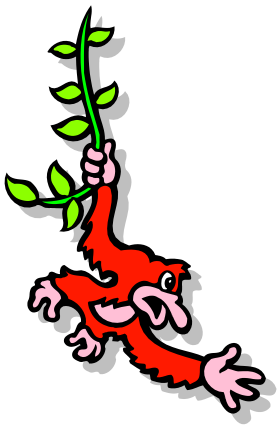

Derecha

1.

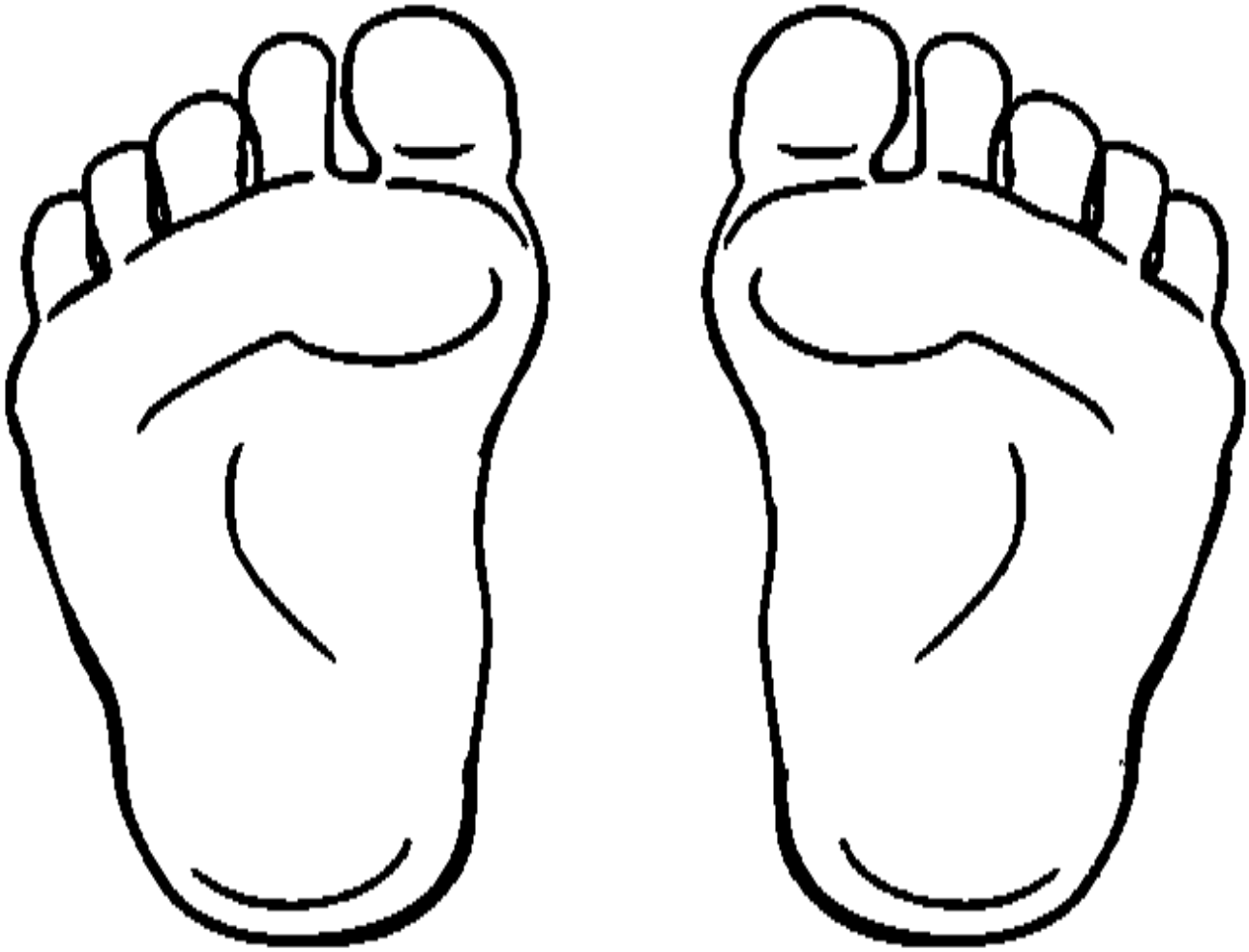

Pega papel picado rojo en los dibujos que están a tu derecha y azul en el que están a tu izquierda.

Actividades

1.

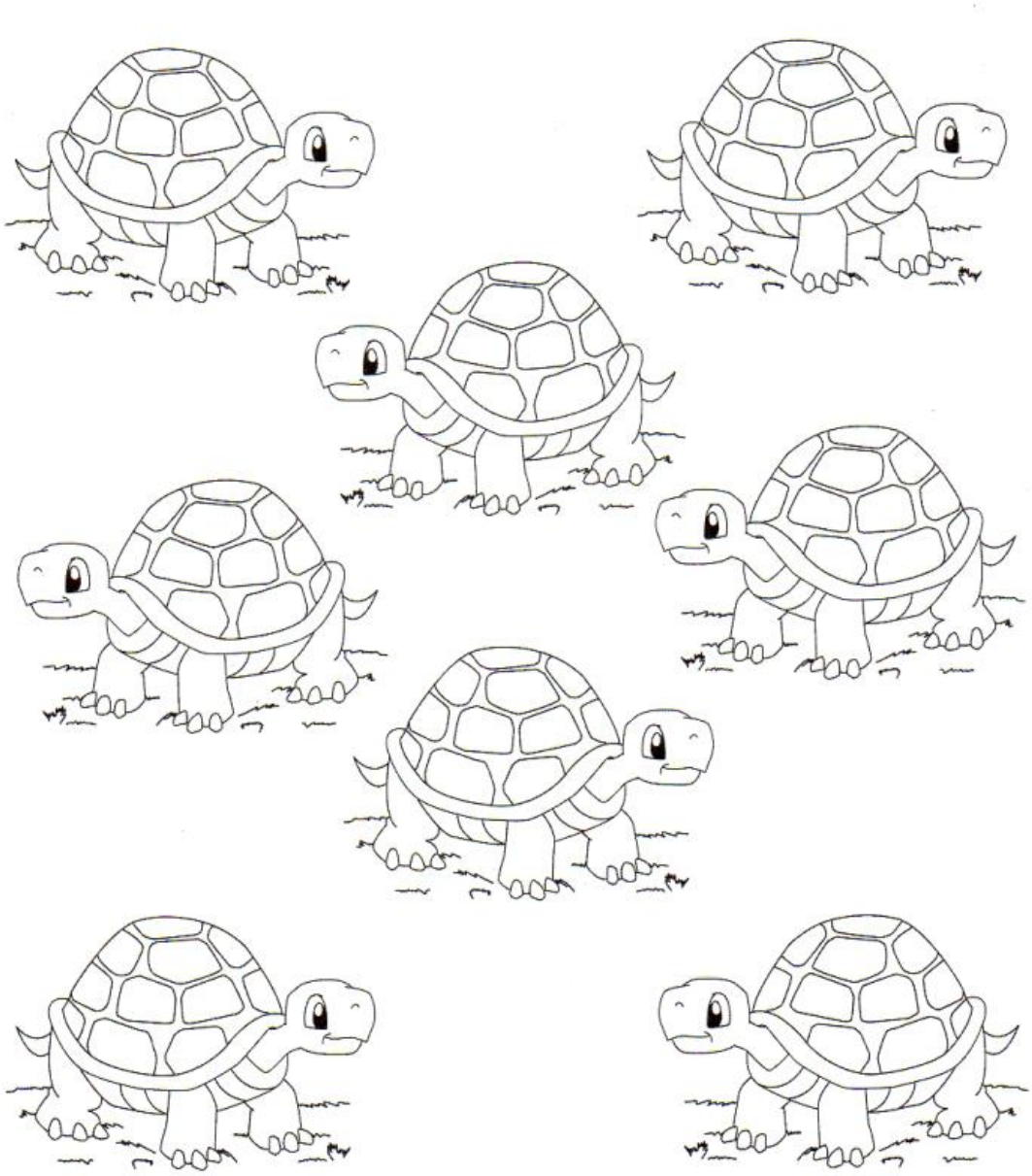

Colorea **verde** los que ven hacia la derecha y **amarillo** los que ven a la izquierda

En hojas de papel periódico pinto con témpera las huellas de tus manos.
Al secar recorto y pego **en el cuaderno** e identifico derecha - izquierda.

Arriba - Abajo

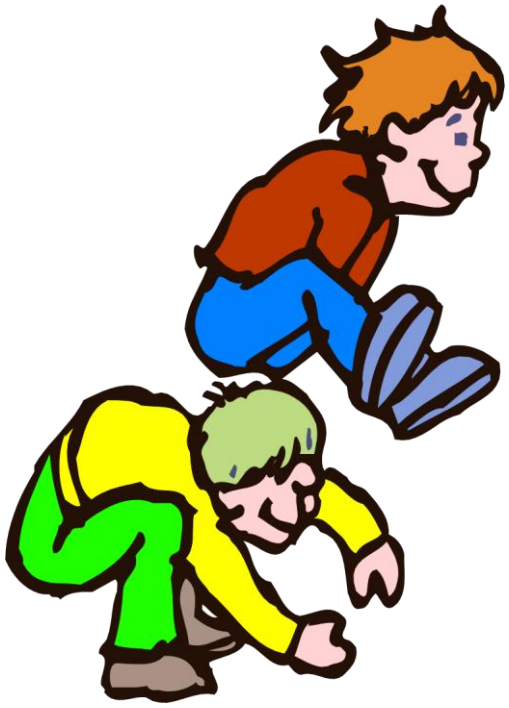

Arriba

Abajo

1.

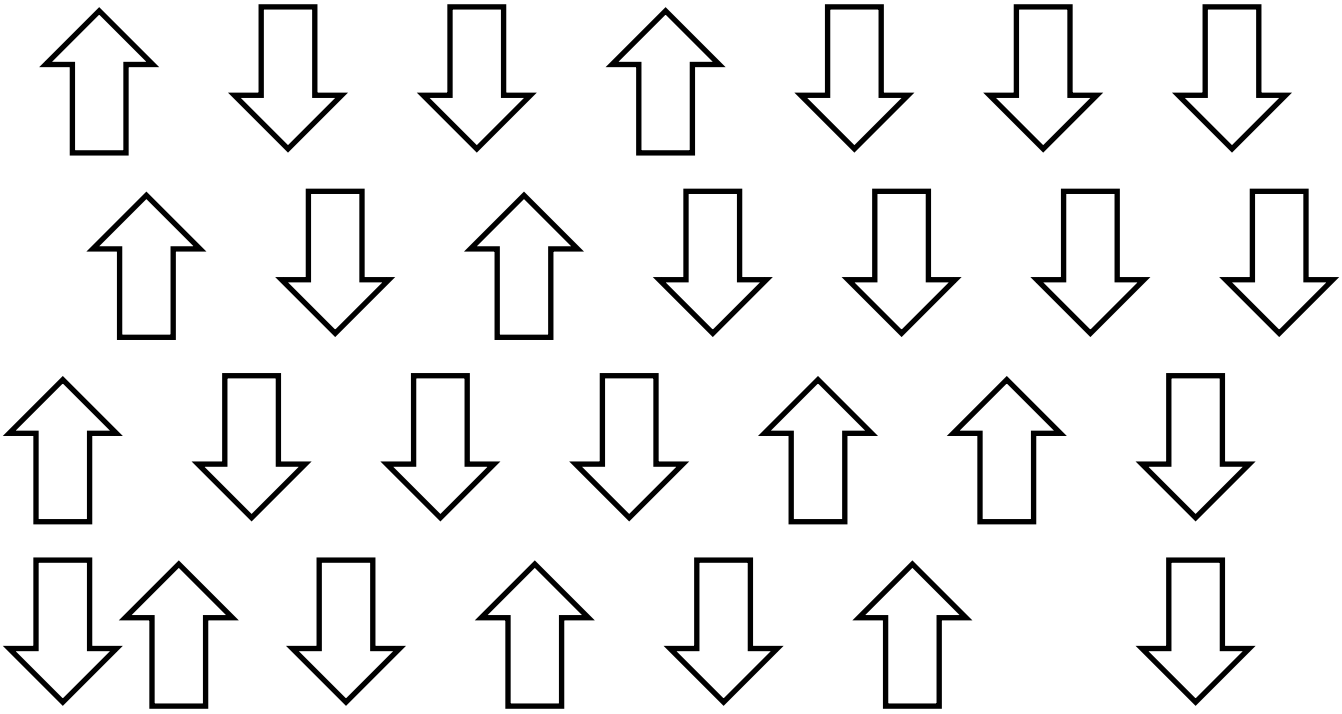

Colorea **anaranjado** los que apuntan hacia arriba y **verde** las que apuntan abajo.

Actividades

1.

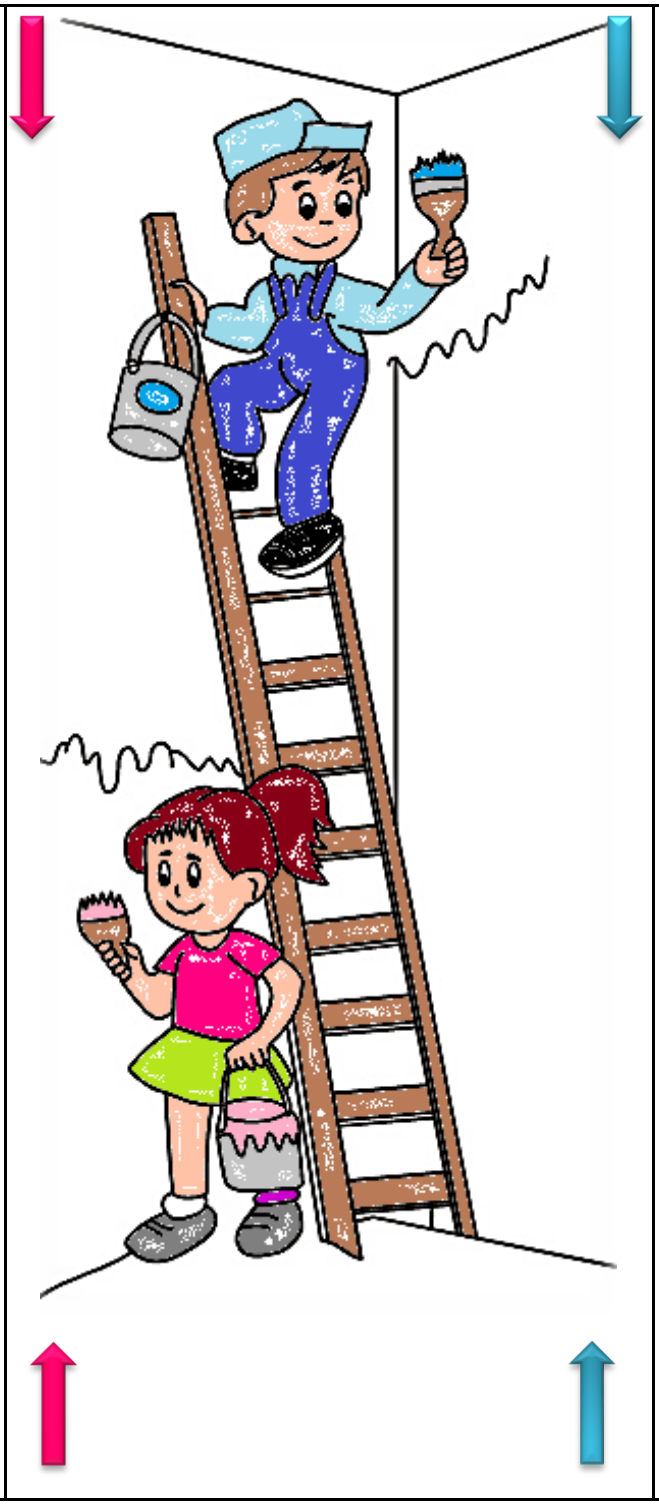

Con tu pincel colorea **arriba y abajo** según indican las flechas.

En el cuaderno: Ilustra tu casa e identifica "***arriba*** y ***abajo*".**

Encima - Debajo

Encima

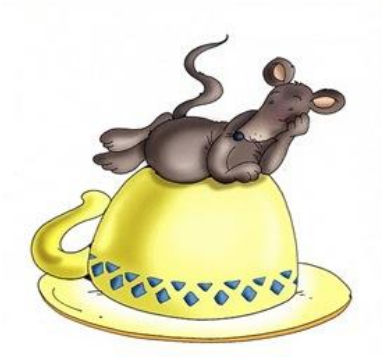

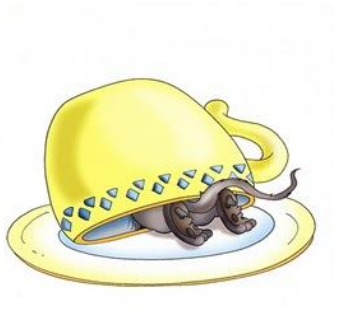

Debajo

1.

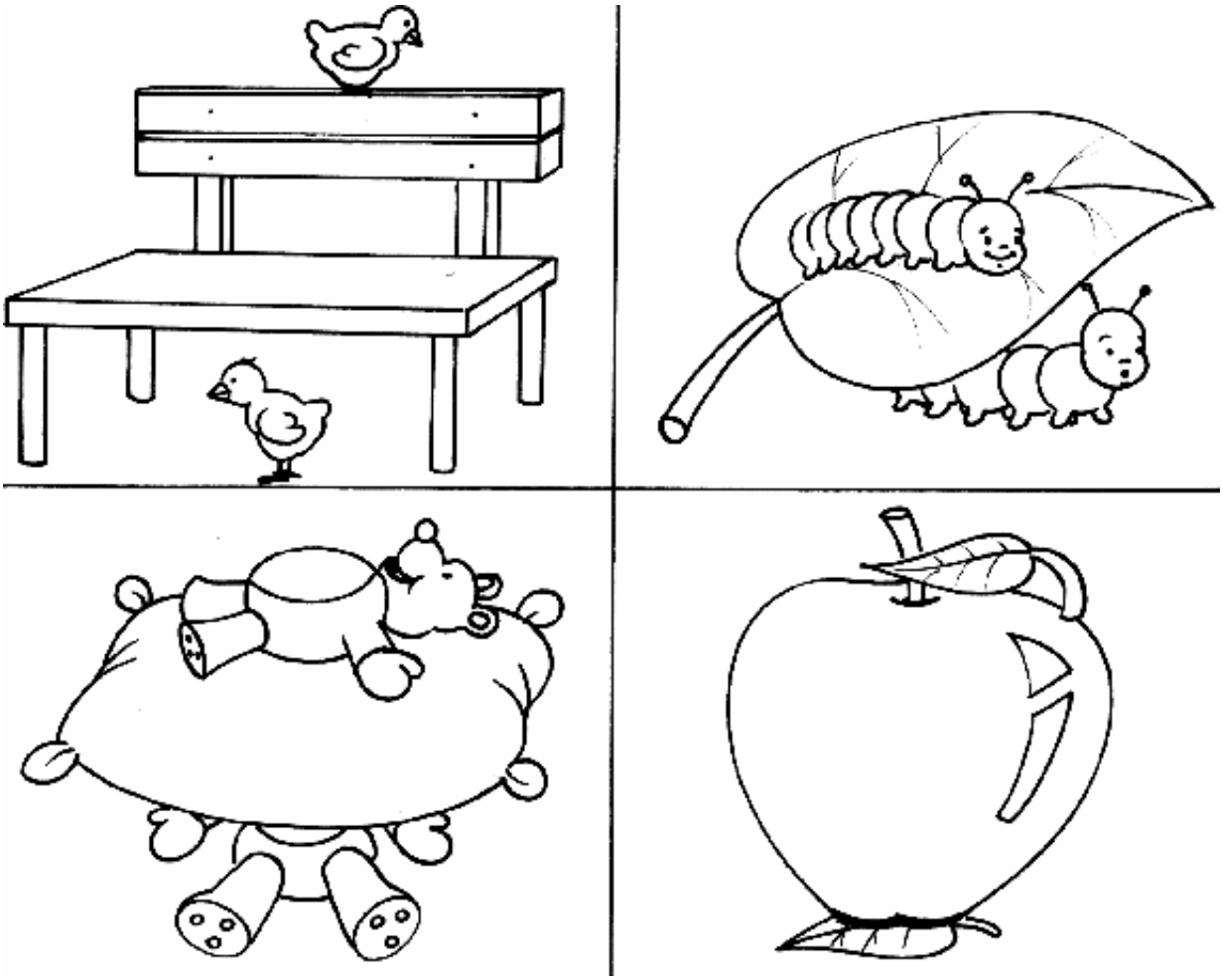

Marca con una "X" **debajo** y colorea **encima.**

Actividades

2.

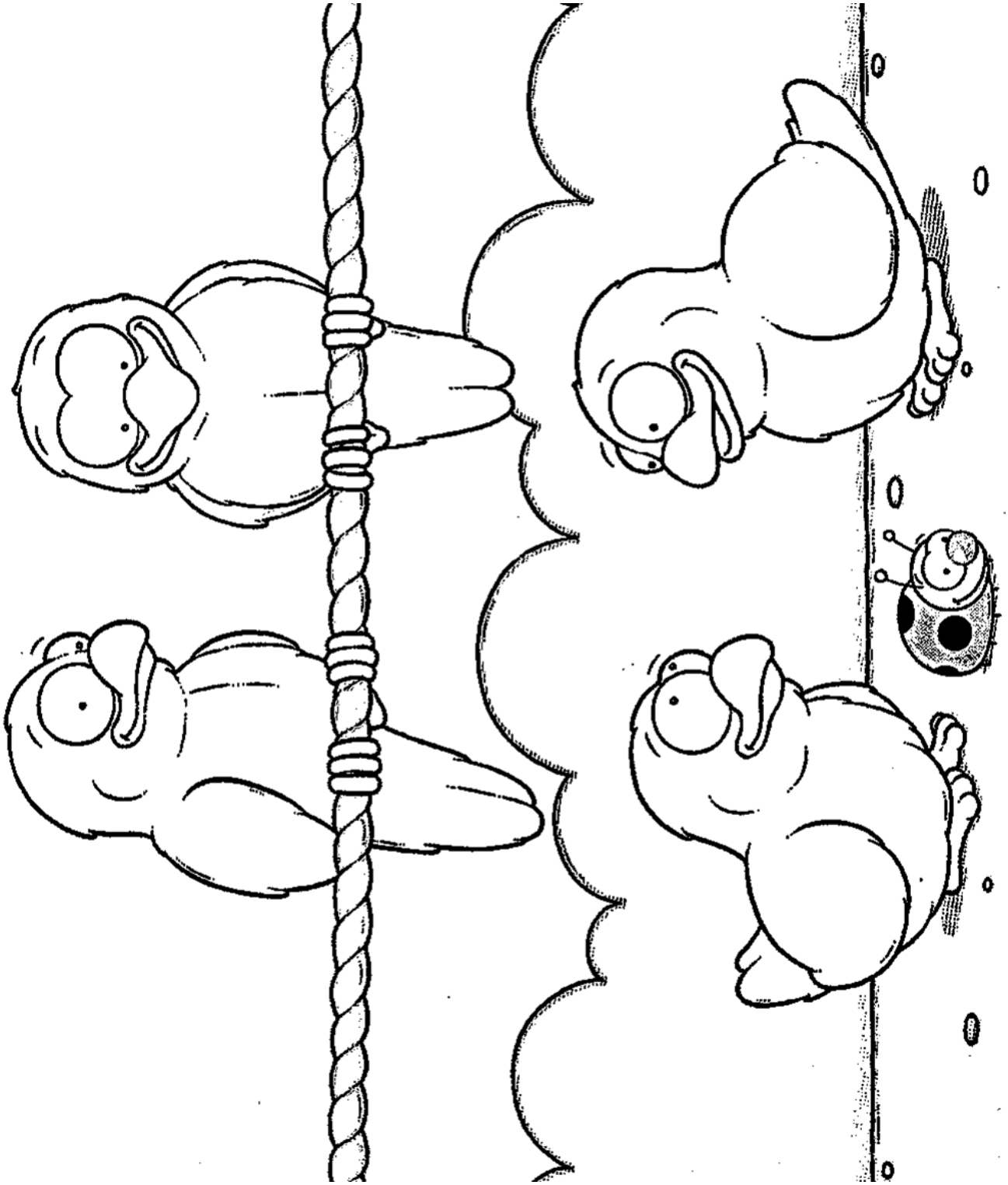

Decora con pica pica los pájaros **encima** del cable y colorea **debajo.**

En el cuaderno: Ilustra dos ejemplos e identifica "***encima y debajo***".

Cerca - Lejos

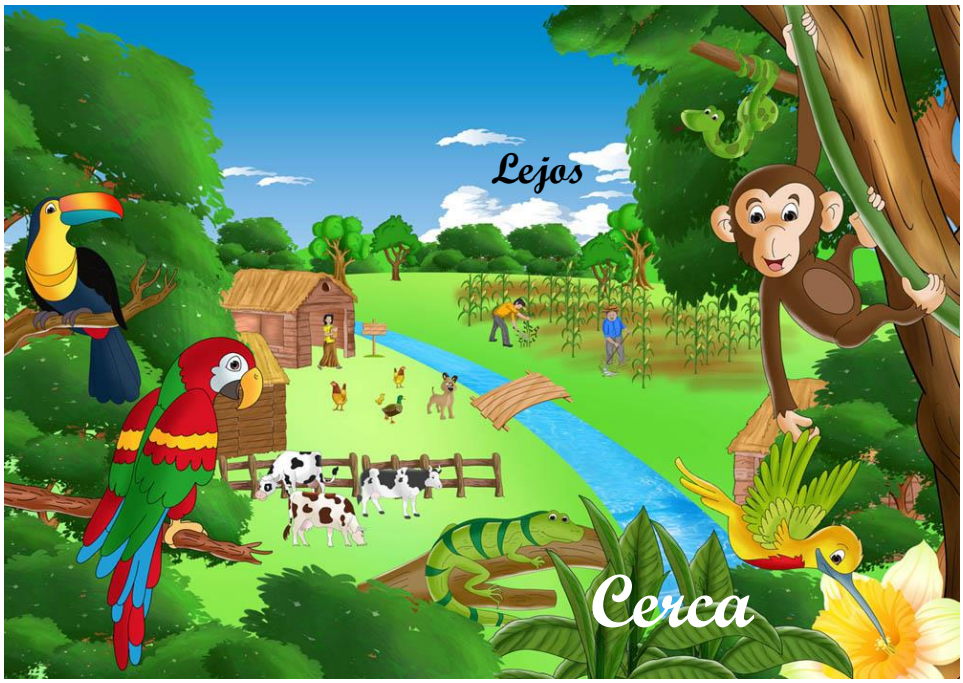

1.

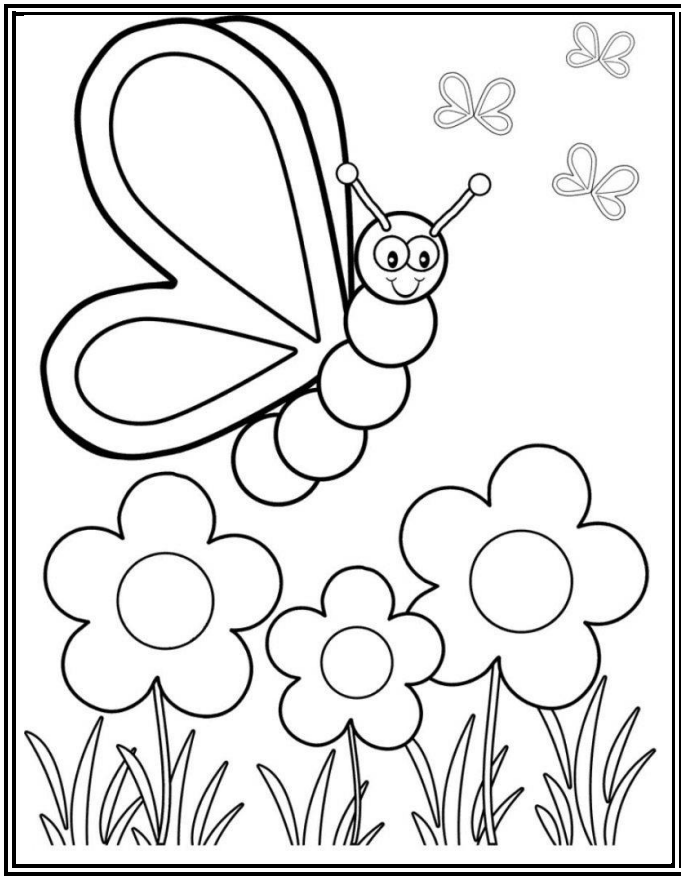

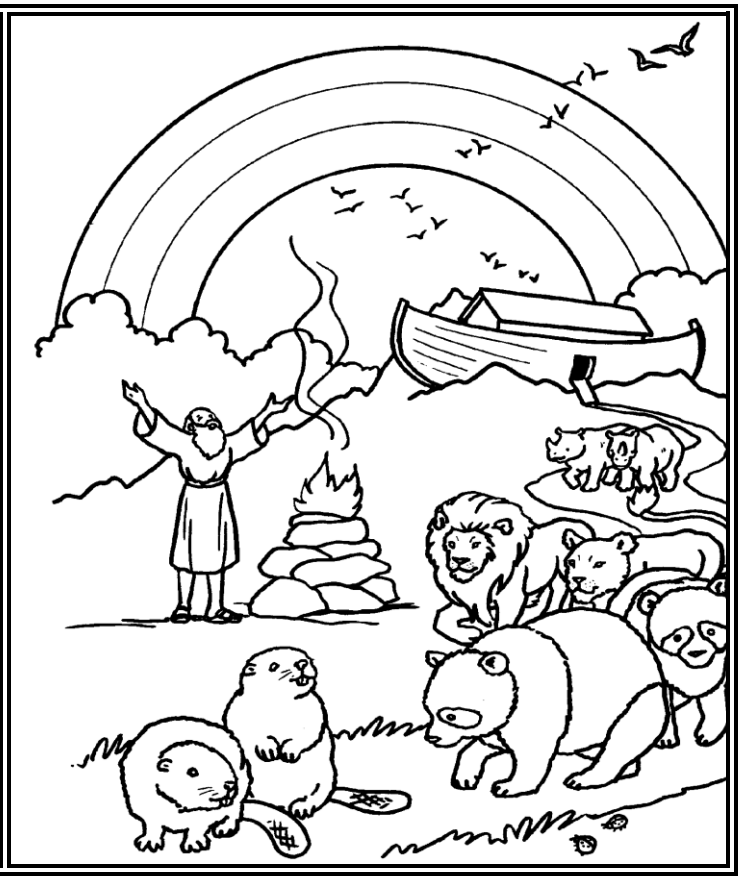

Marca con una "X" **lejos** y colorea **cerca.**

2.

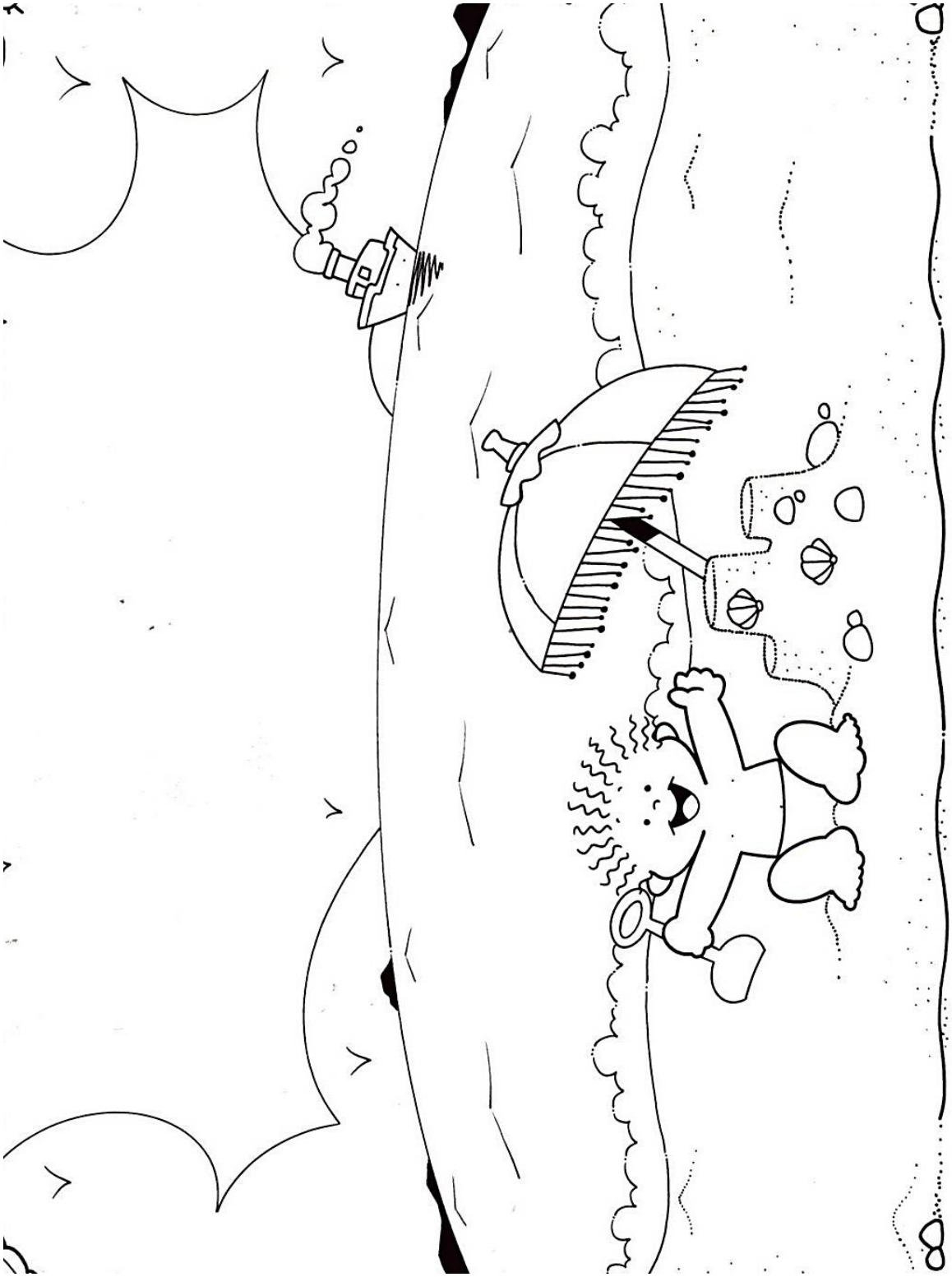

Colorea e identifica según indique tu maestra **lejos** y **cerca.**

Actividades

3.

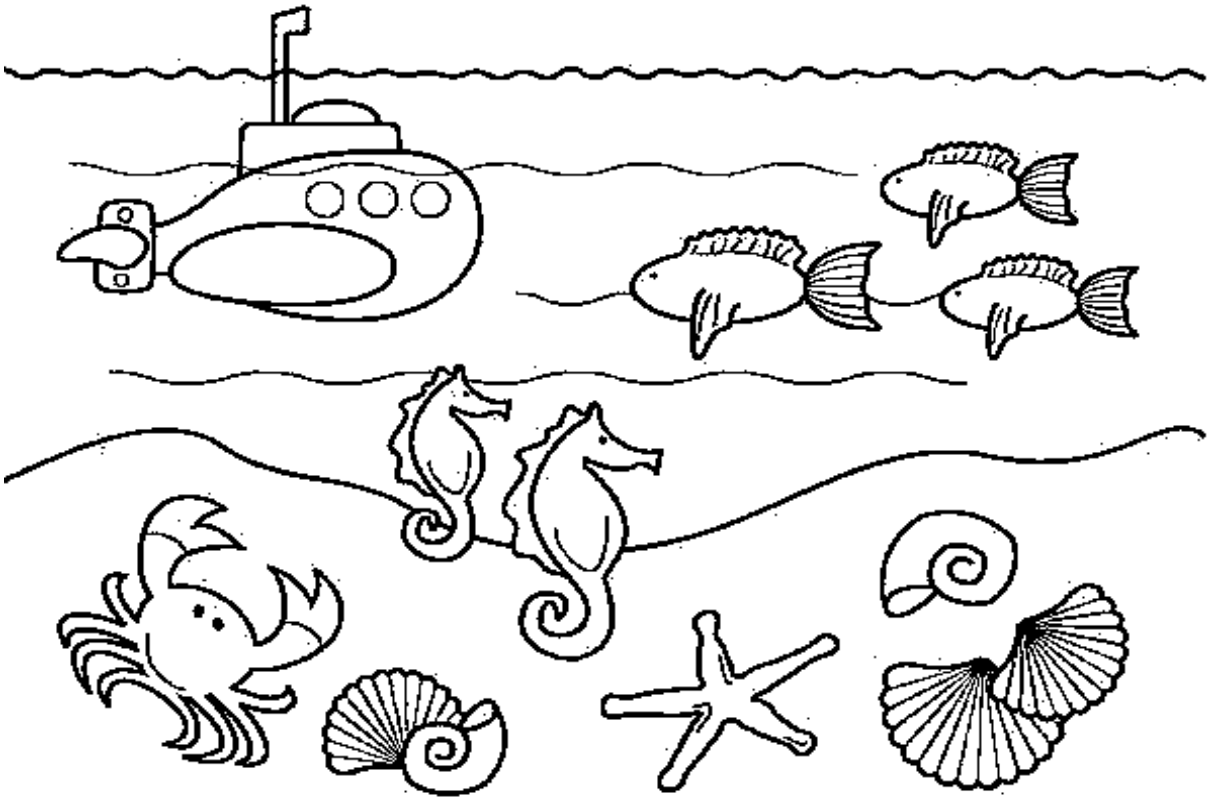

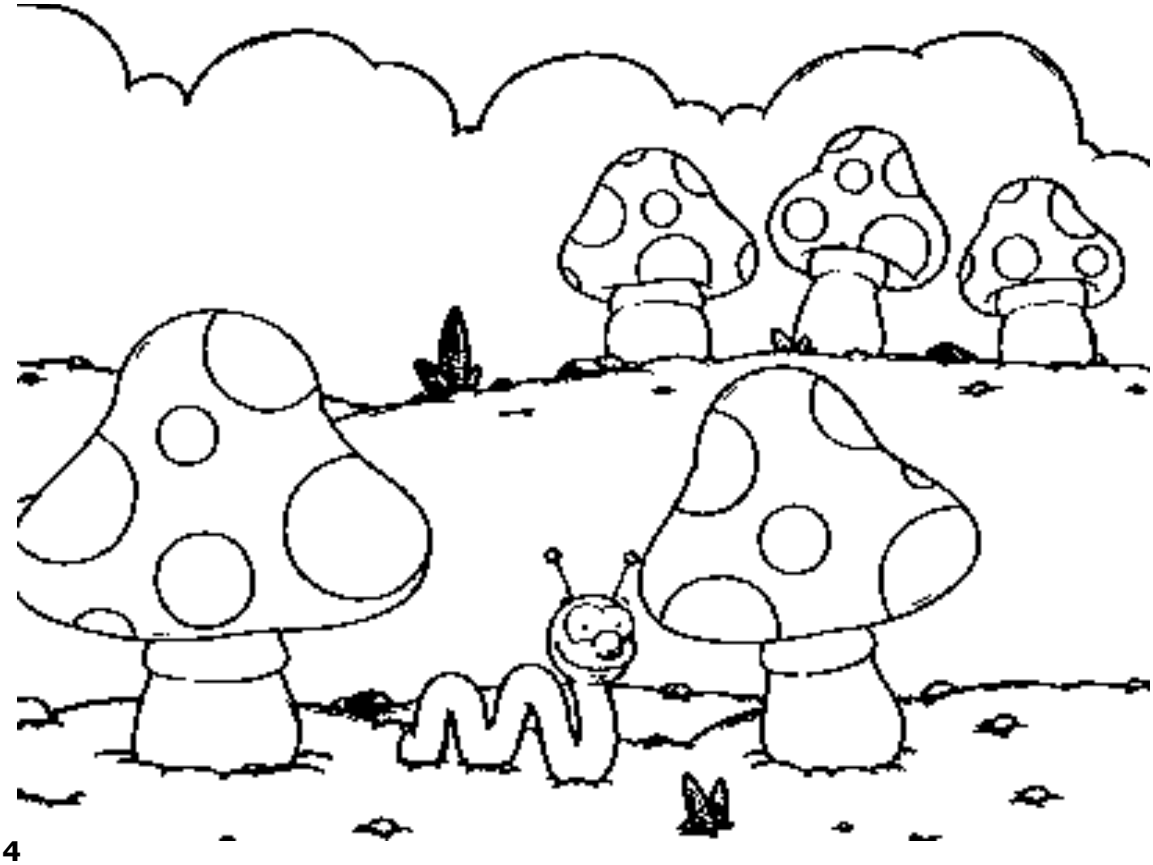

Colorea los dibujos que están **lejos** y decora con huellitas los que están **cerca.**

SEMANA 4

Largo - Corto

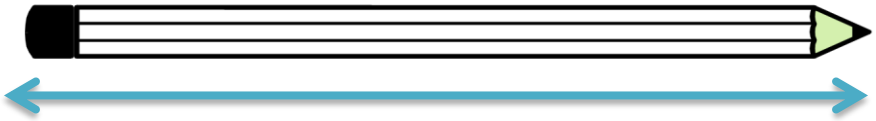

Largo

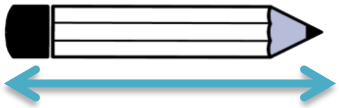

Corto

1.

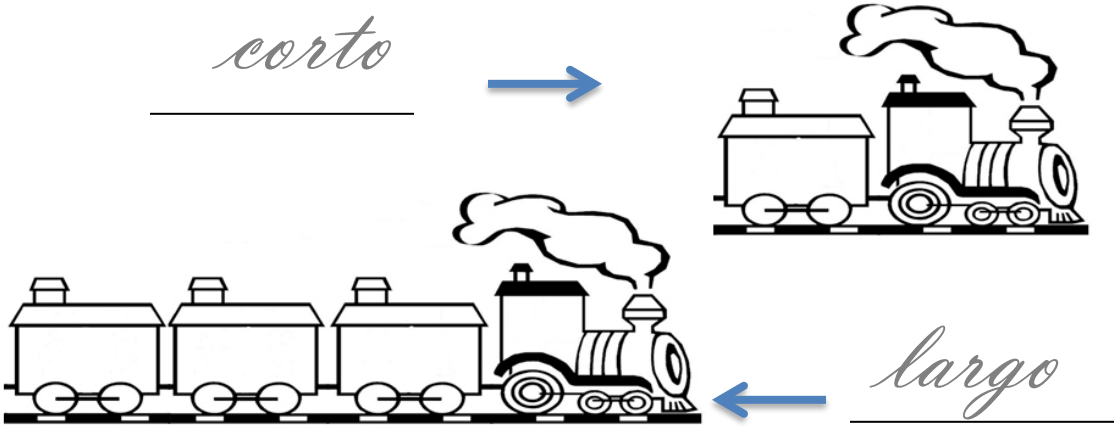

Pega papel entorchado sobre las vías de tren. Colorea e identifica **largo – corto**

Actividades

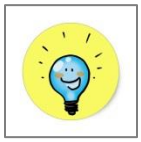

Elaboramos pulseras y collares con pajillas largas y cortas.
Ponemos en práctica nuestra creatividad.

En el cuaderno: Ilustra un ejemplo de cabello "***largo y corto***".

Pequeño – Mediano – Grande

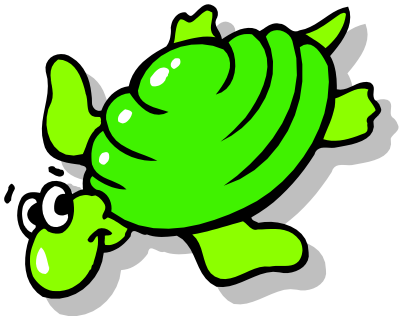

Grande

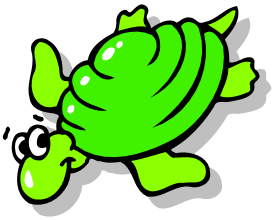

Mediano

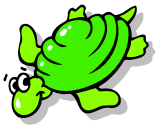

Pequeño

1. Decora al payaso **grande.**
Colorea al payaso **mediano.**
Marca "X" al payaso **pequeño.**

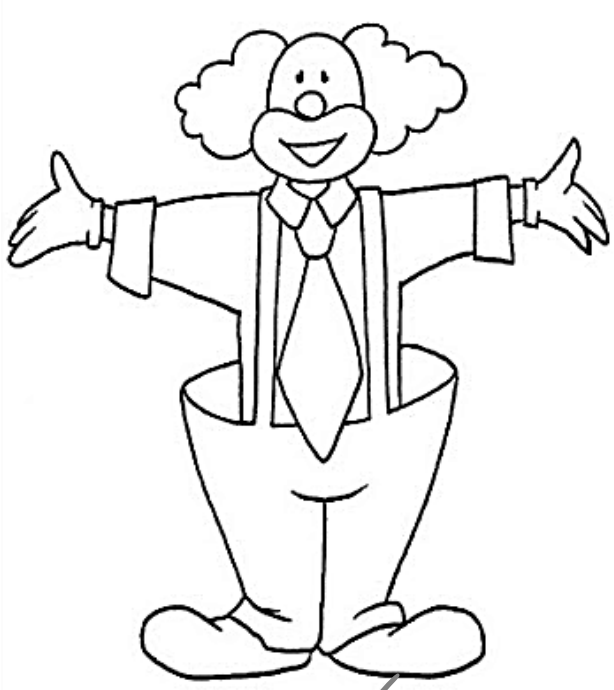

grande

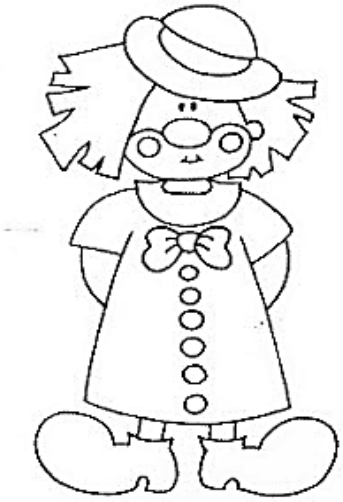

mediano

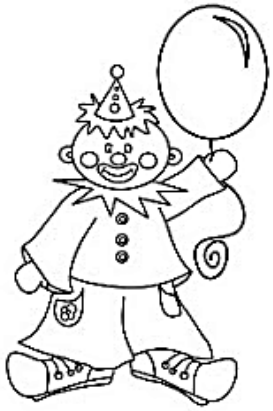

pequeño

En el cuaderno: busca recortes y clasifícalos **grande – mediano – pequeño.**

1.

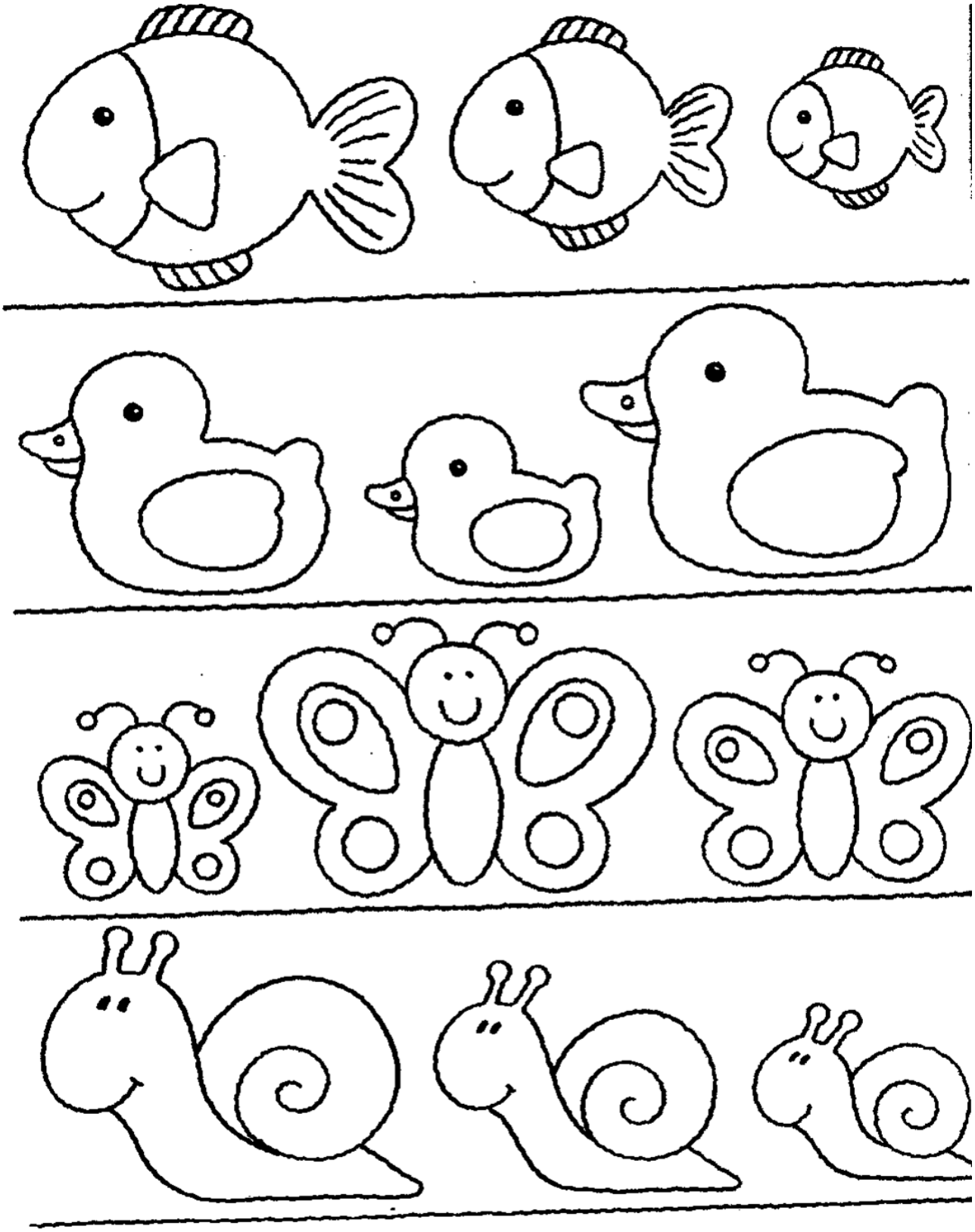

Colorea **grande**, marca con una "X" **mediano** y rodea **pequeño.**

Ancho – Angosto

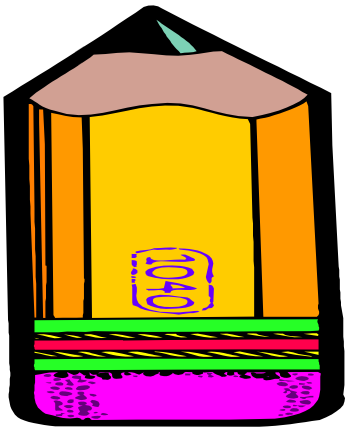

Ancho

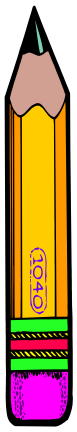

Angosto

1. Marca con una "X" **angosto** y colorea **ancho.**

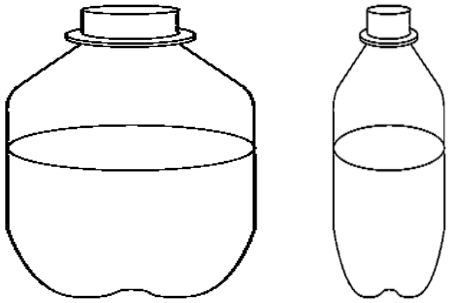

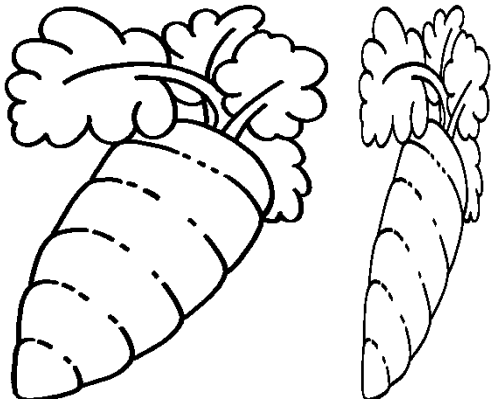

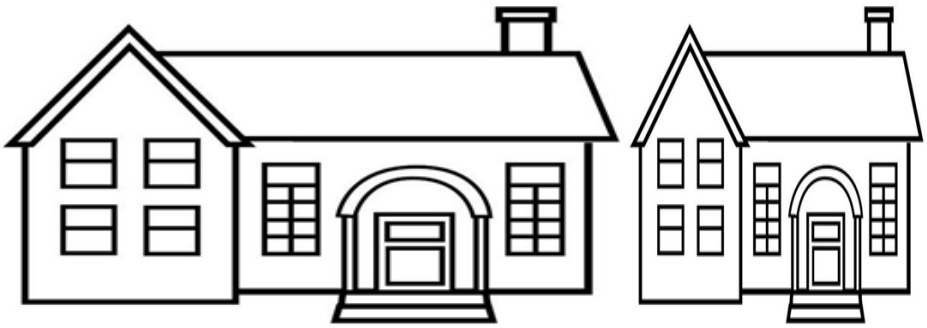

Actividades

1.

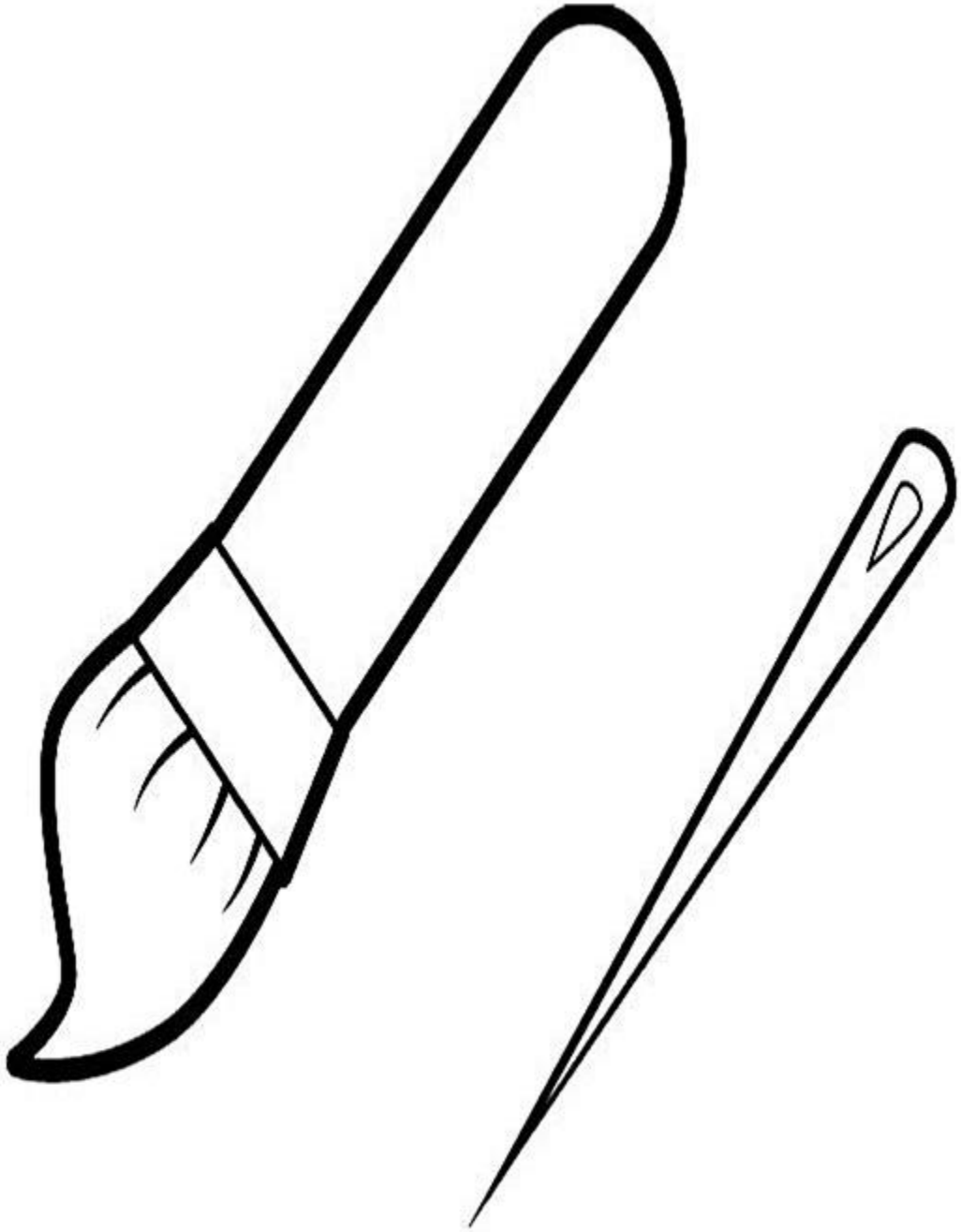

Decora con papel rasgado **ancho** y con papel entorchado **angosto.**

ancho *angosto*

2. Colorea **angosto – ancho** según el patrón que se te indica.

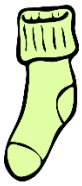

= angosto

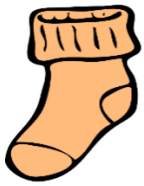

= ancho

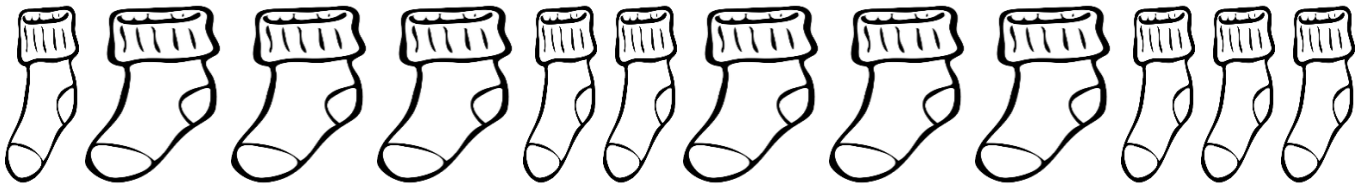

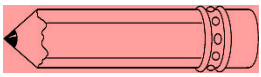

= ancho

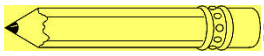

= angosto

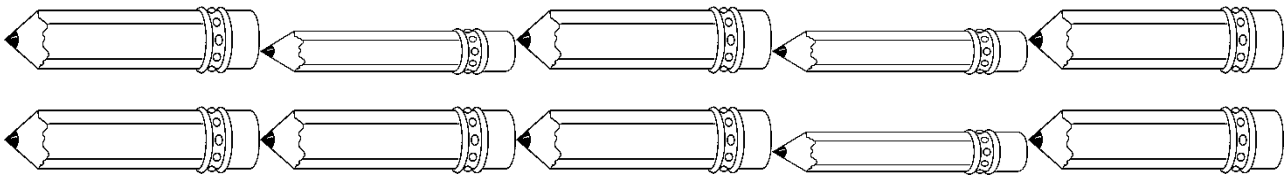

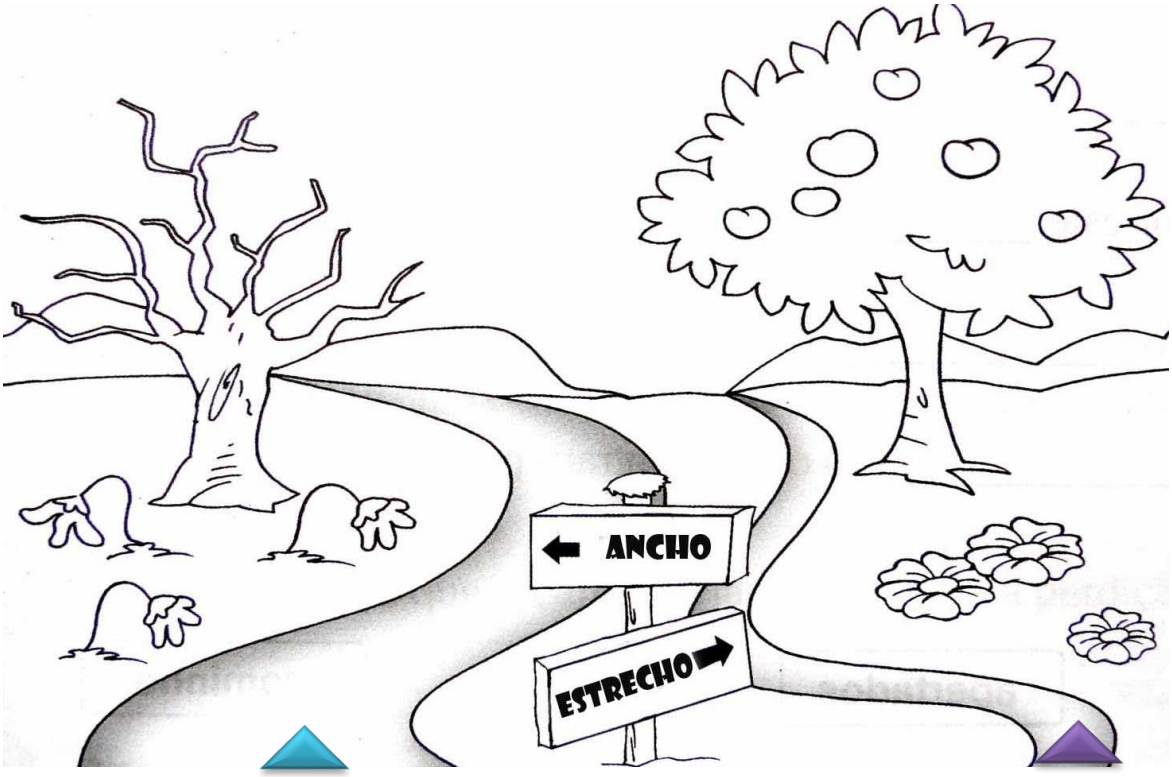

En el cuaderno: Ilustra dos ejemplos de "***ancho*** y **angosto**".

Alto - bajo

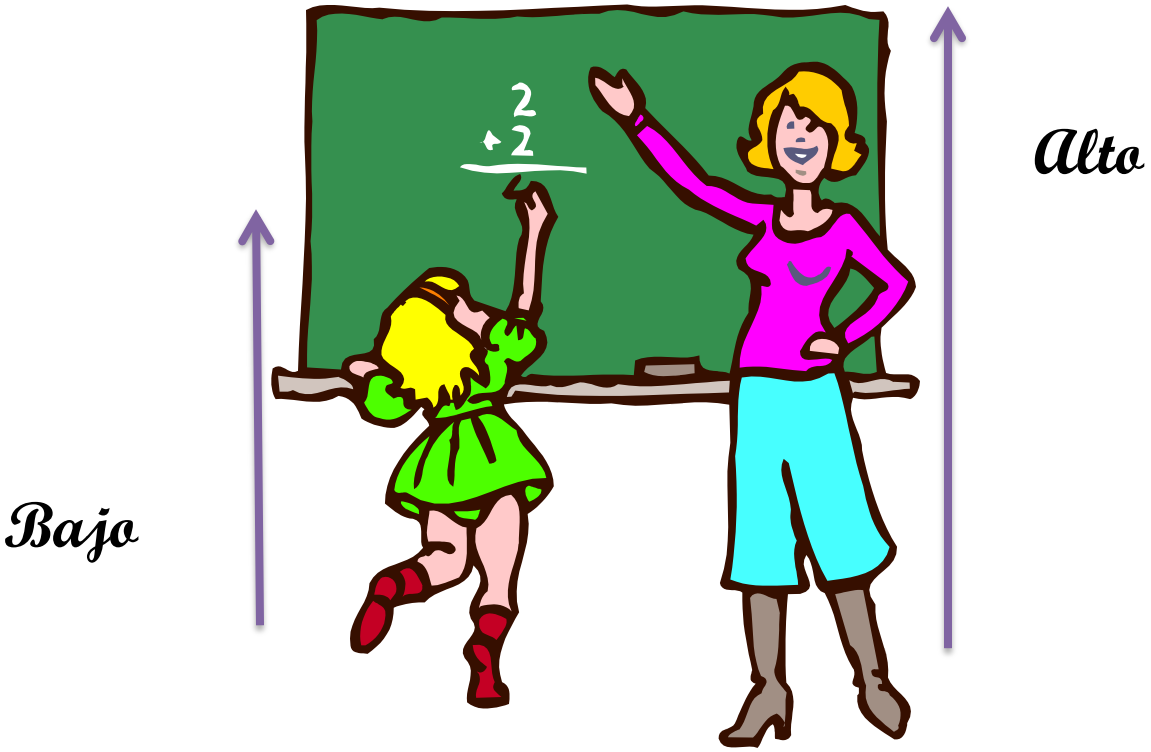

1.

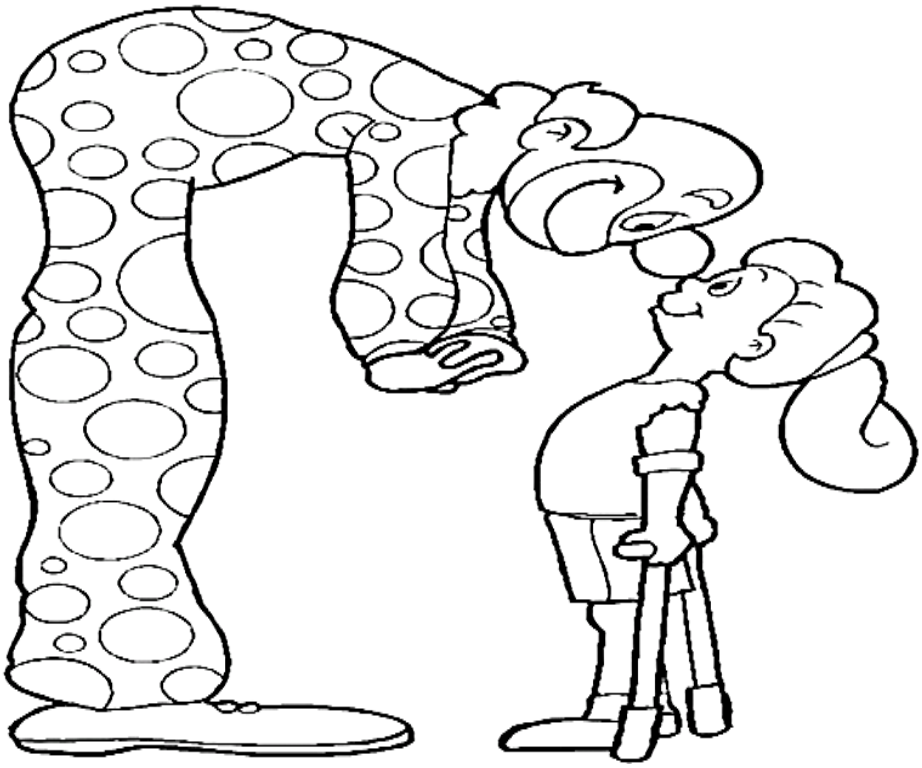

Colorea **alto** y marca "X" **bajo.**

Actividades

1.

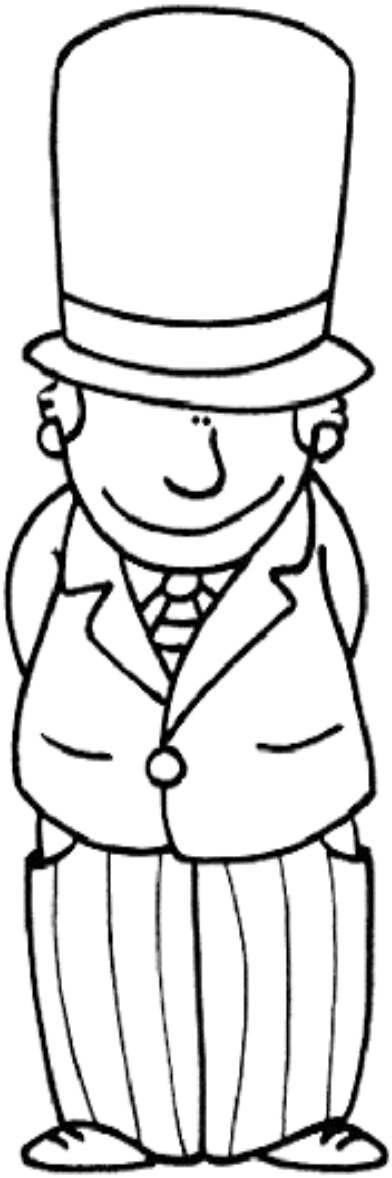

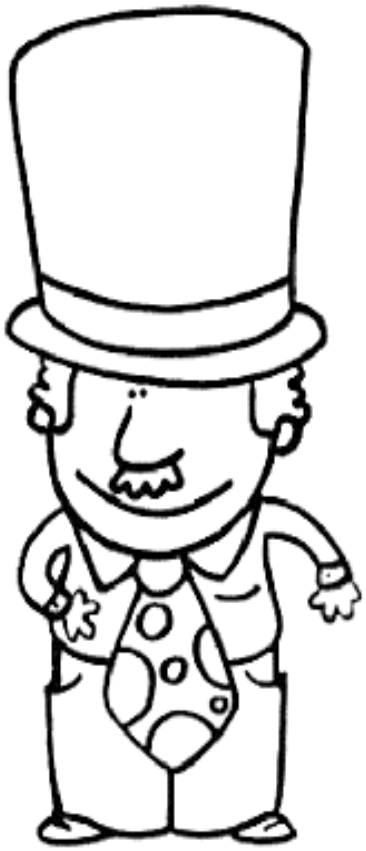

Decora **alto** y colorea **bajo**.

alto *bajo*

alto bajo

2.

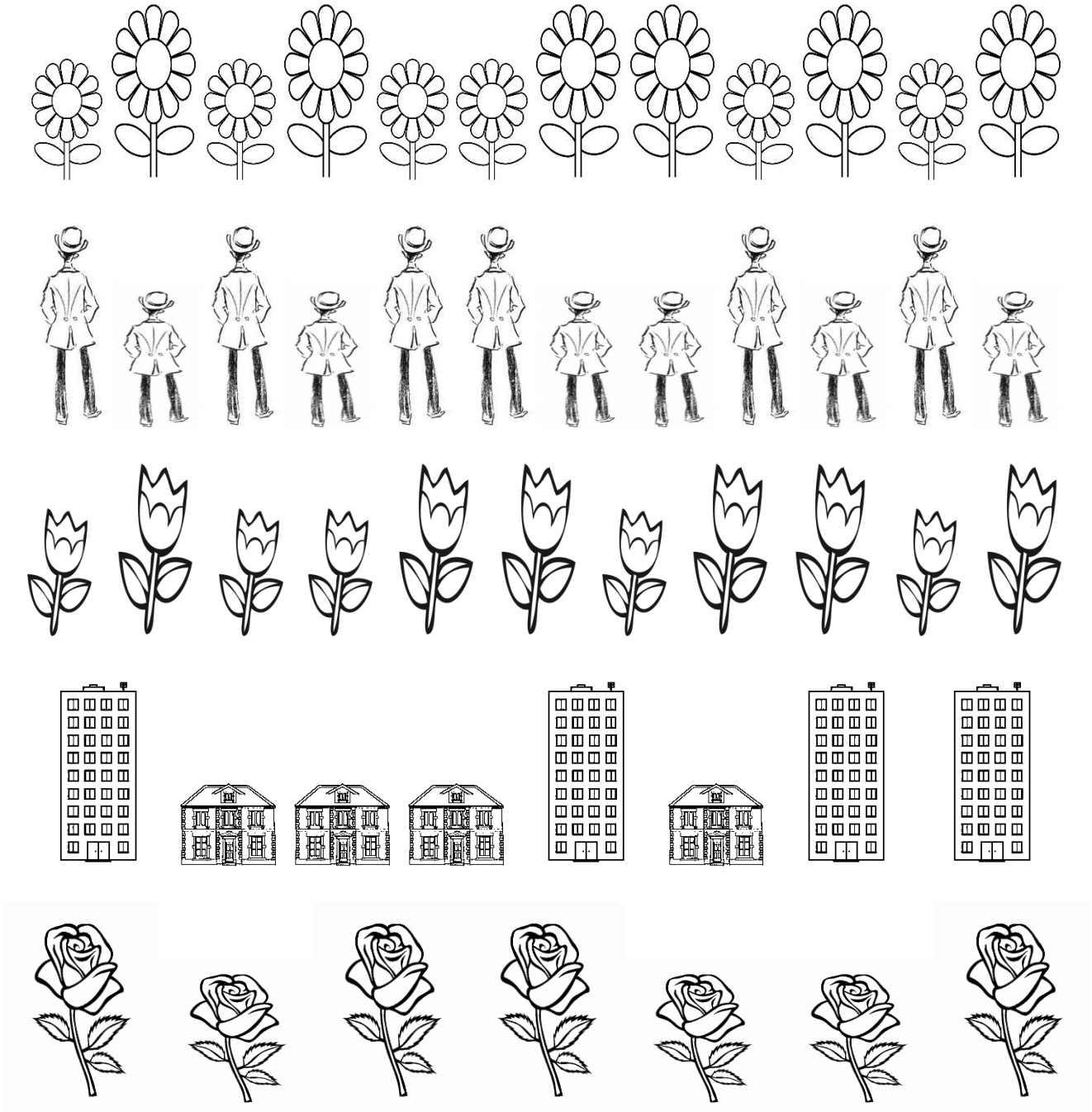

Colorea los siguientes dibujos: **alto –** amarillo **y** **bajo -** rojo.

En el cuaderno: Ilustra un ejemplo de personas "***alto- bajo***".

Mucho – Poco

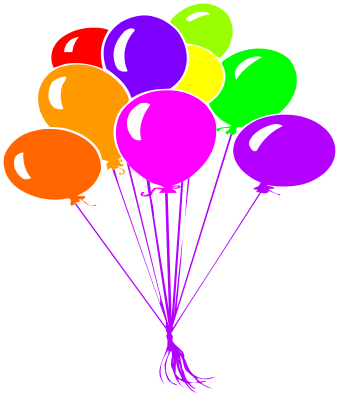

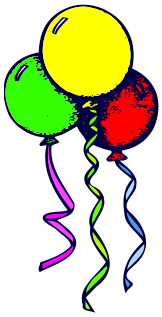

Mucho *Poco*

1.

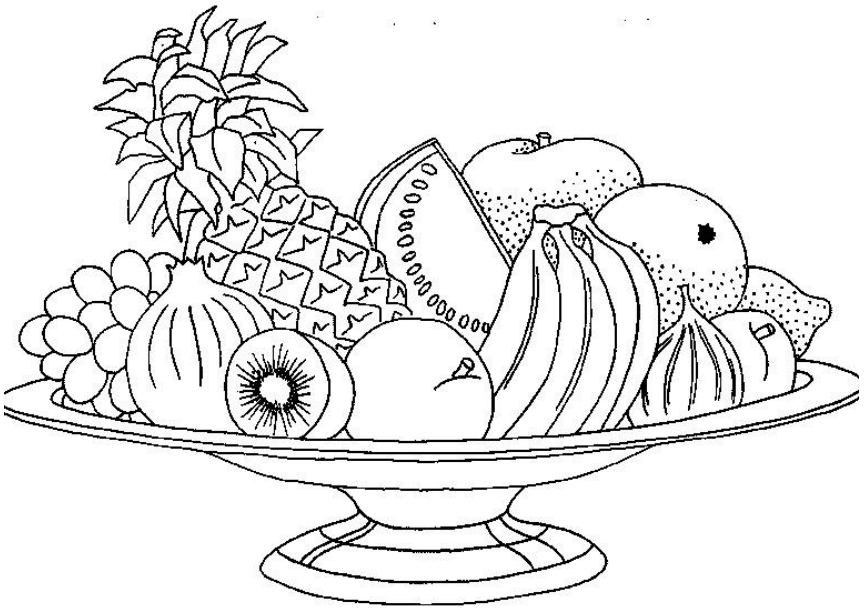

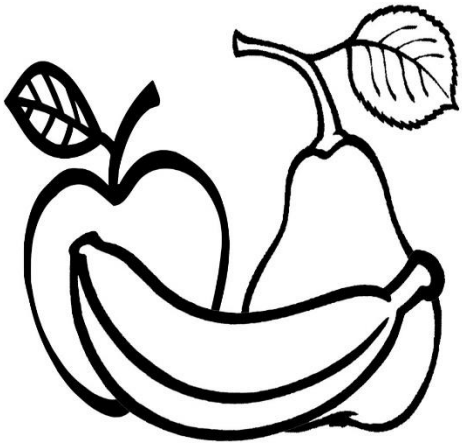

Colorea **mucho** y marca con una "X" **poco.** Repasa con tu lápiz.

mucho *poco*

mucho poco

Actividades

1.

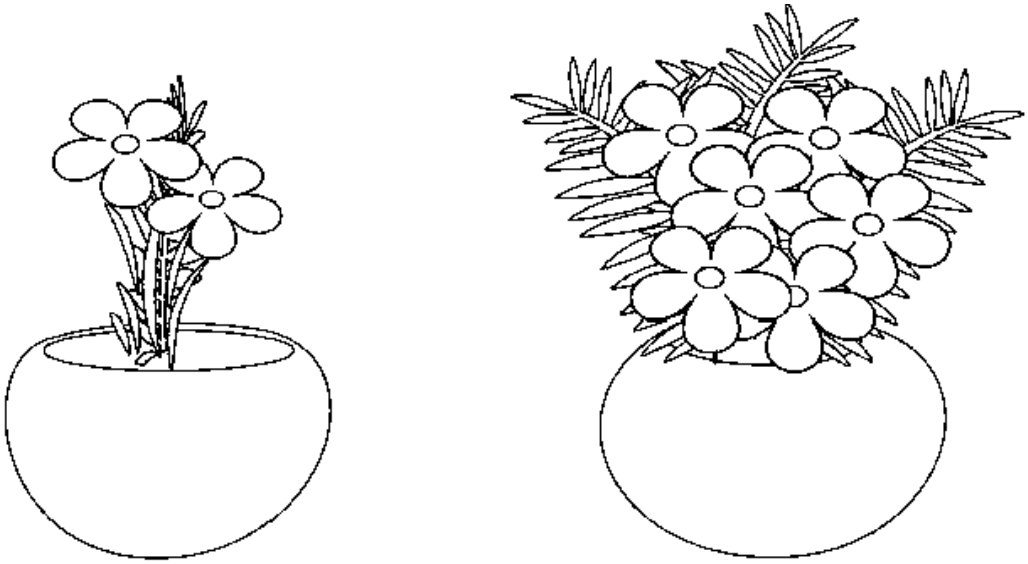

Marca con una "X" **mucho** y colorea **poco.**

2.

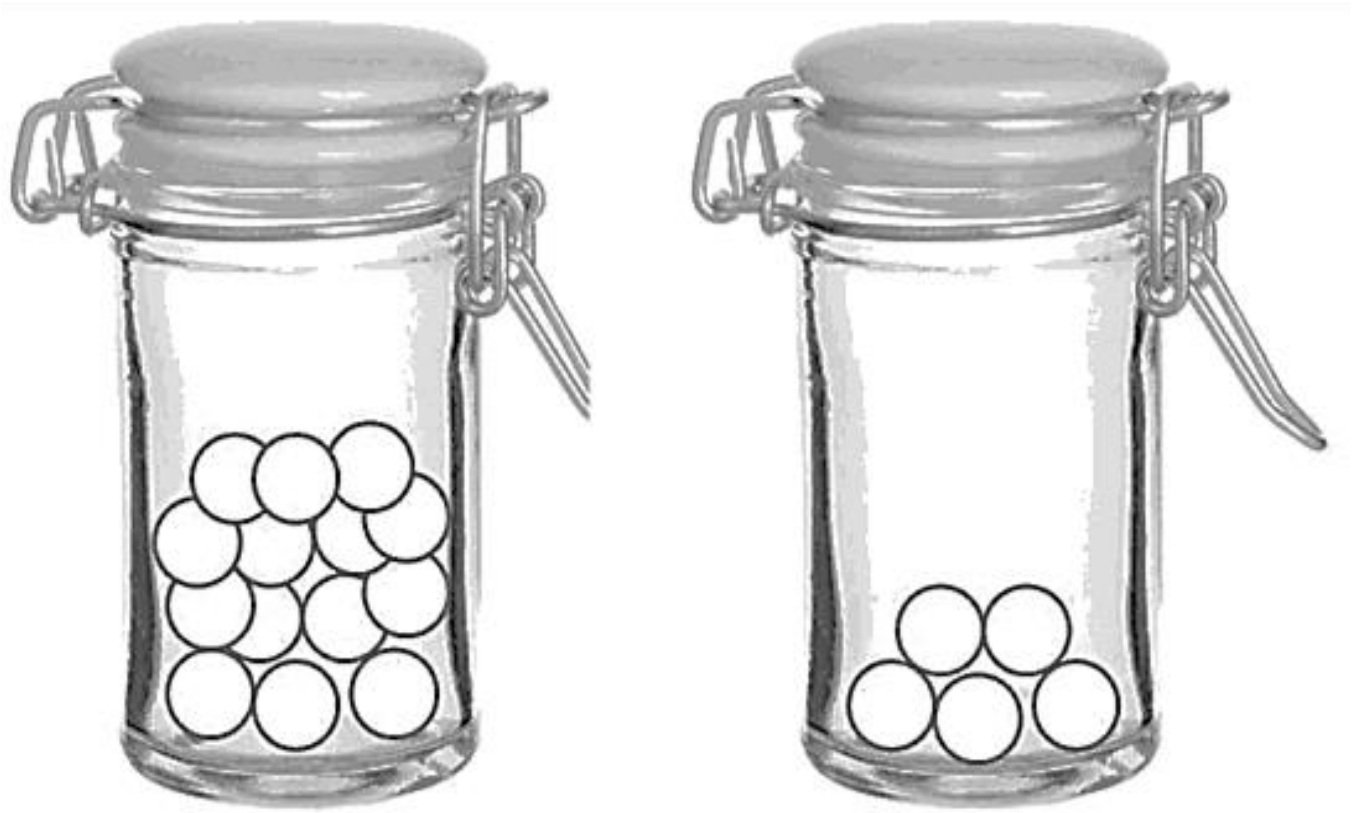

Pega bolitas de papel china en el bote que tiene **muchos.**
Circula la que tiene **pocos.**

En el cuaderno: Ilustra en el cuaderno un ejemplo de "***mucho*** y ***poco*".**

Todos - Algunos - Ninguno

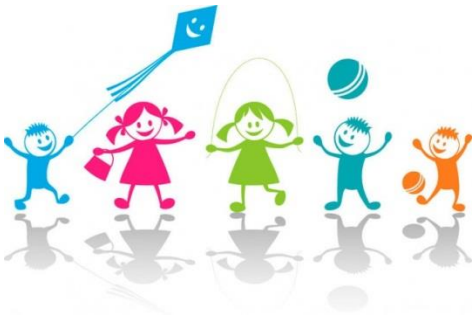

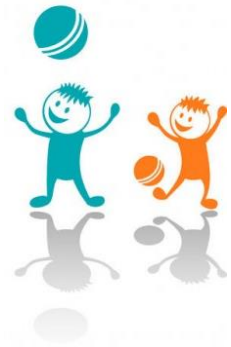

Todos *Algunos* *Ninguno*

1.

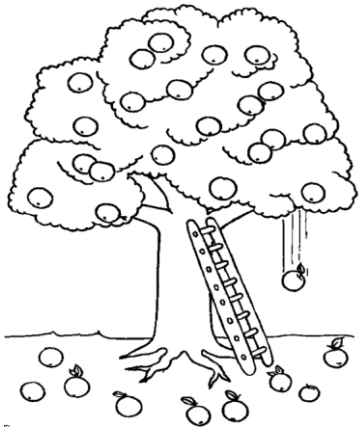

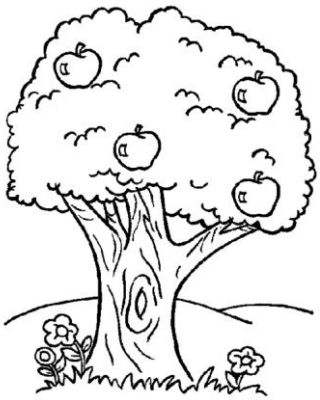

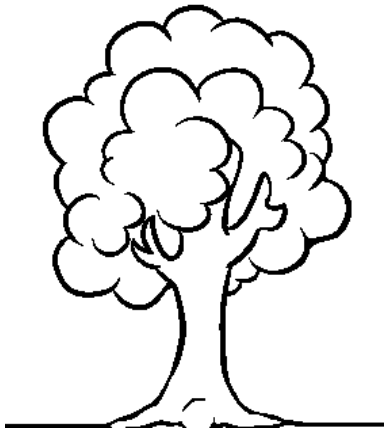

Colorea y Pega bolitas de papel rojo sobre las manzanas. Identifica **todos – algunos – ninguno.**

todos *algunos* *ninguno*

todos algunos ninguno

Más que - Menos que - Tantos como

Observa.

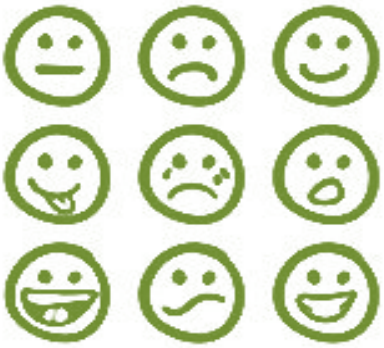

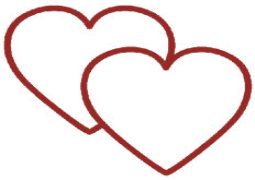

Más caritas que corazones

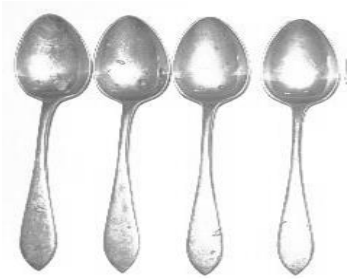

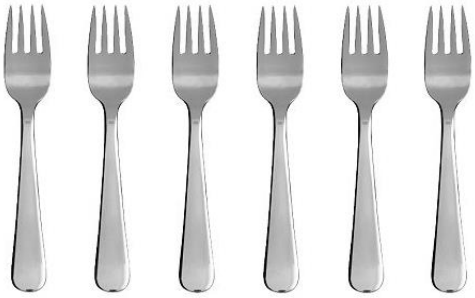

Menos cucharas que tenedores

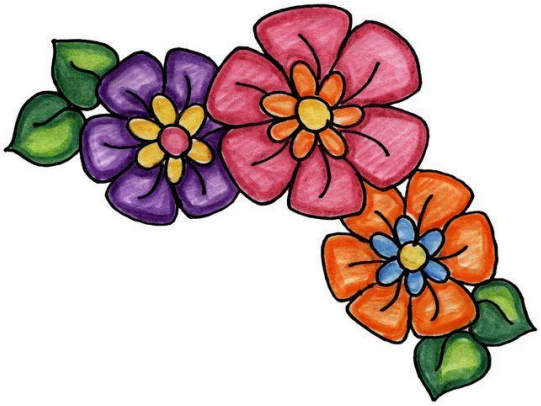

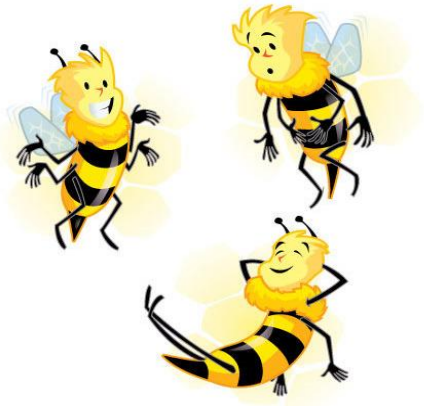

Tantas abejas como flores.

Actividades

1. Ilustra lo que se te pide.

Tantos platos como vasos.

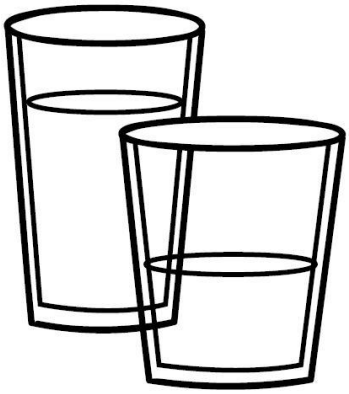

Más niños que helados

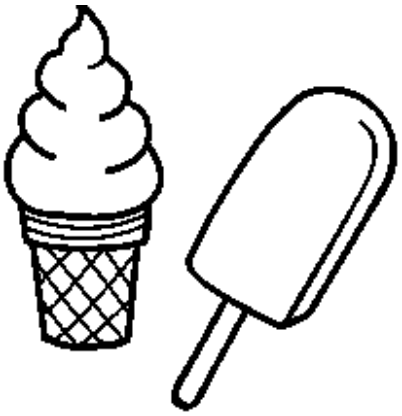

Menos conejos que zanahorias

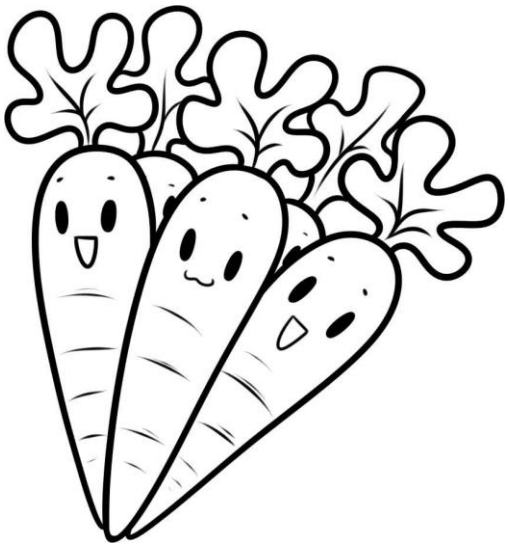

SEMANA 6

Repaso de Números

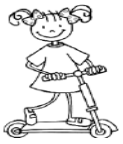

0									

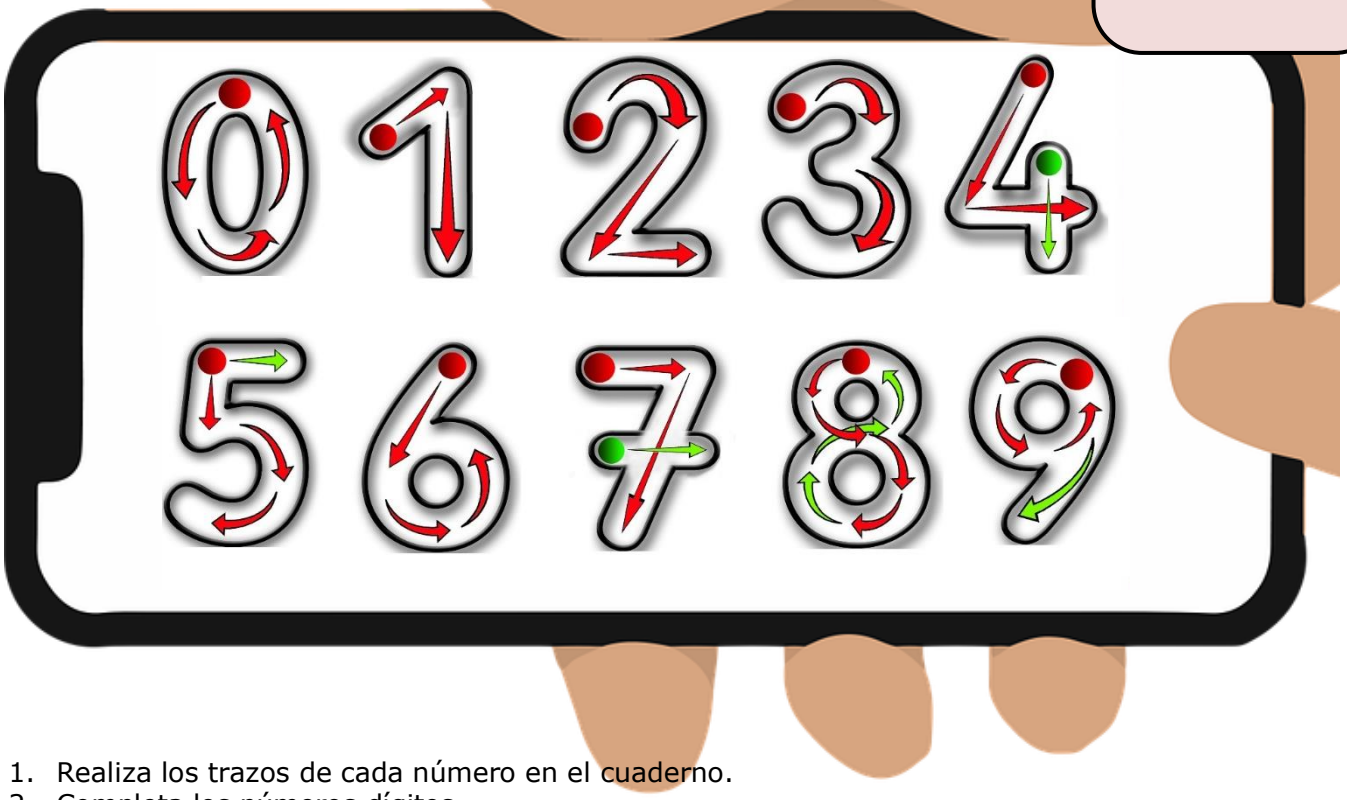

Los **números dígitos** son los símbolos con los que representamos cantidades

1. Realiza los trazos de cada número en el cuaderno.
2.

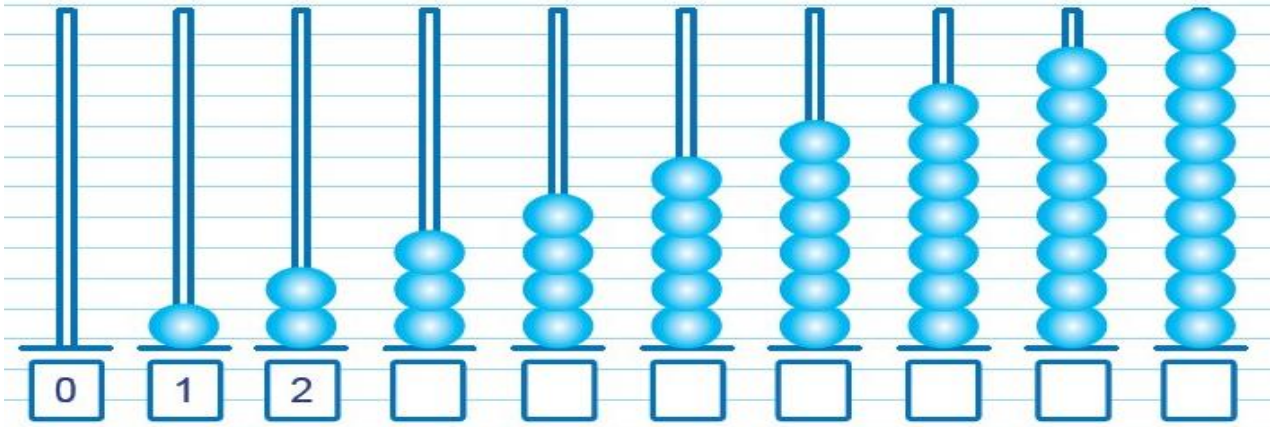

Completa los números dígitos.

Actividades

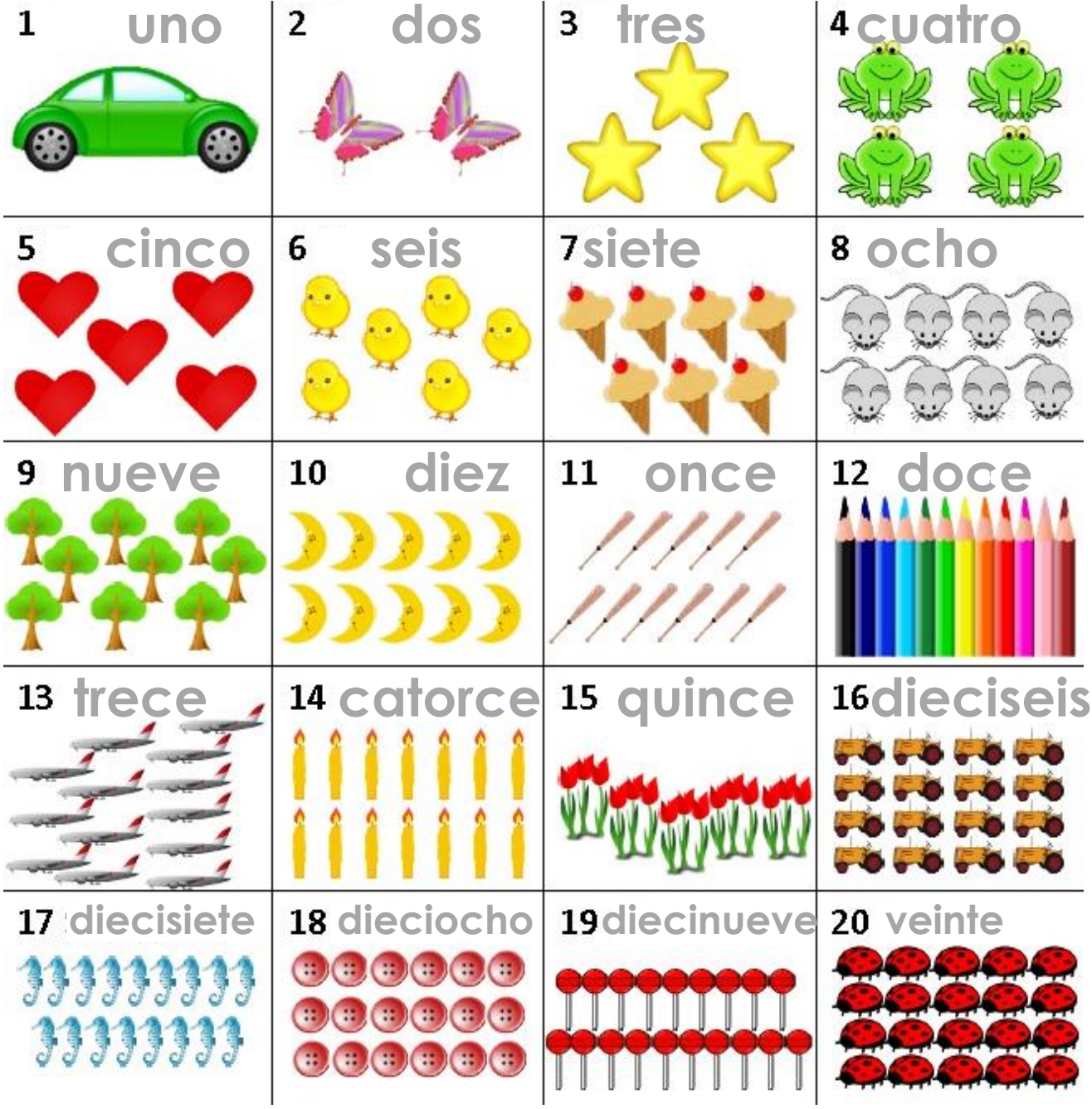

Repasa y cuenta los números del 1 al 20.

Repasa la escritura de los números del 21 al 29

21 veintiuno
22 veintidós
23 veintitrés
24 veinticuatro
25 veinticinco
26 veintiséis
27 veintisiete
28 veintiocho
29 veintinueve
30 treinta

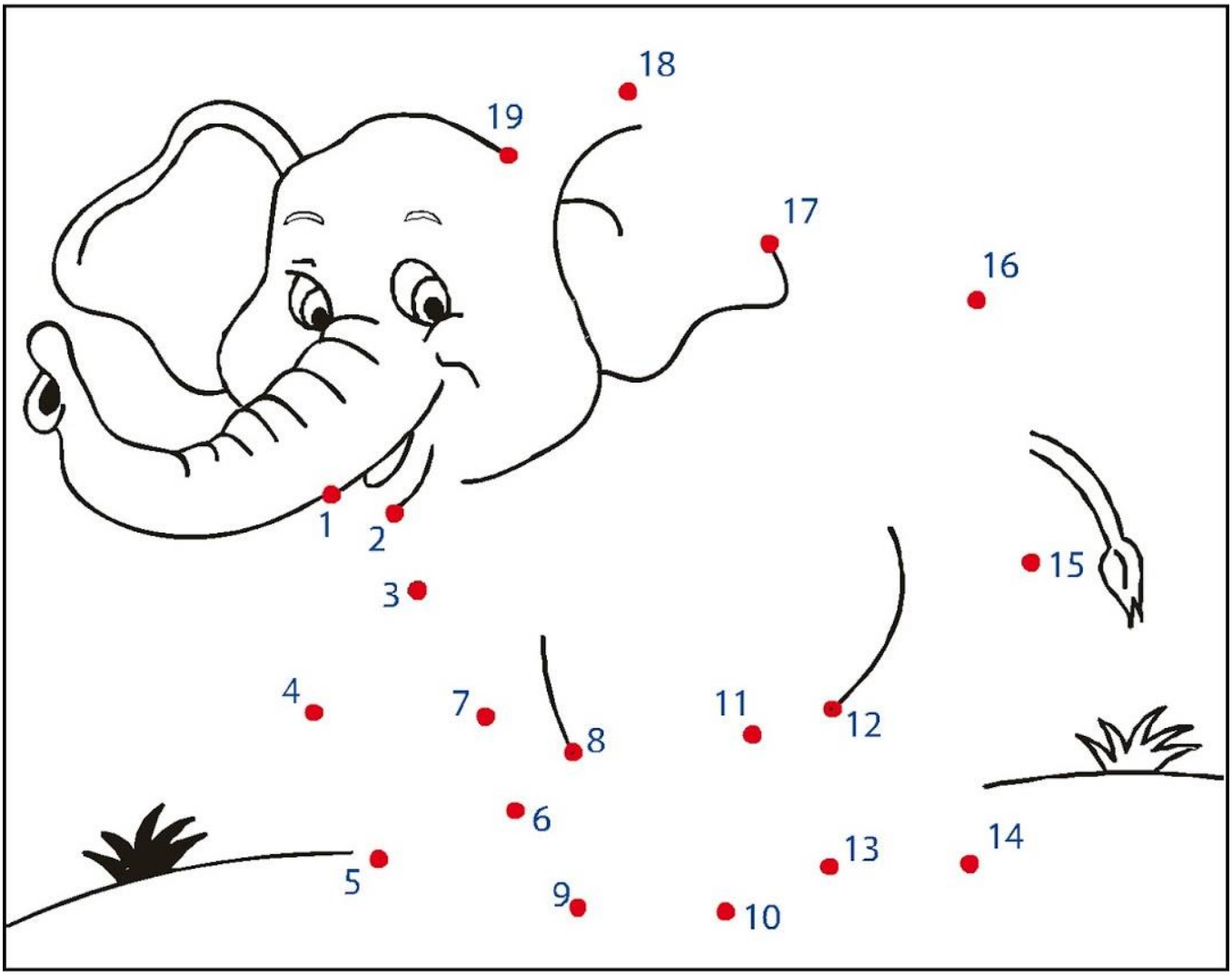

Completa las series numéricas. Colorea.

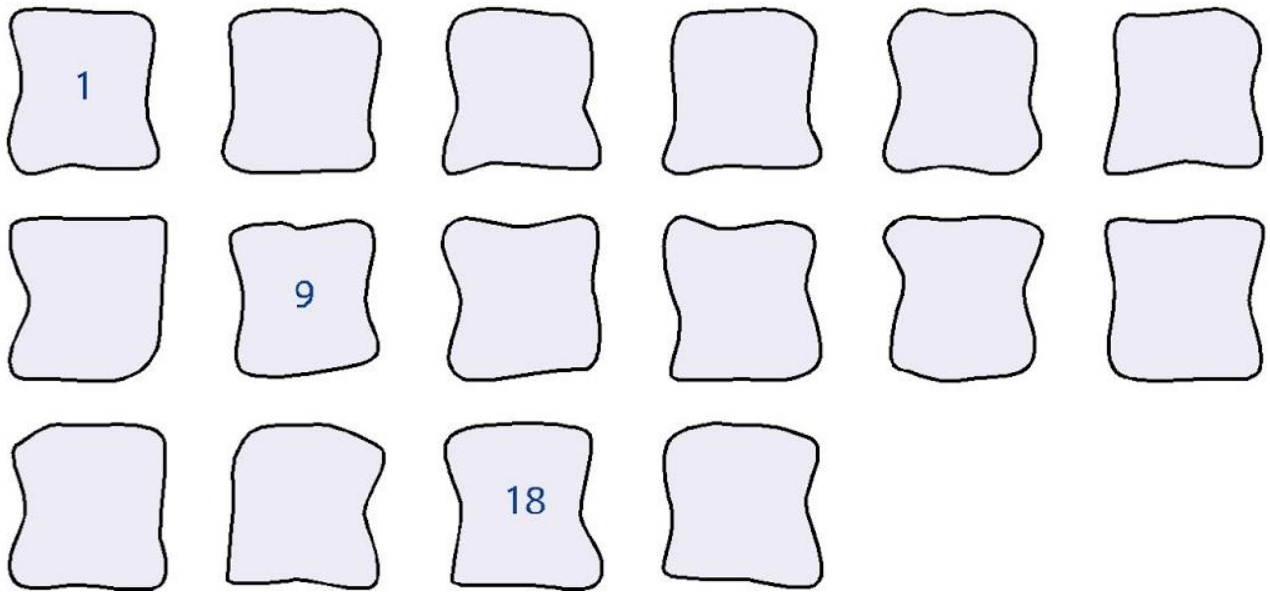

Repasa y completa la escritura de los números.

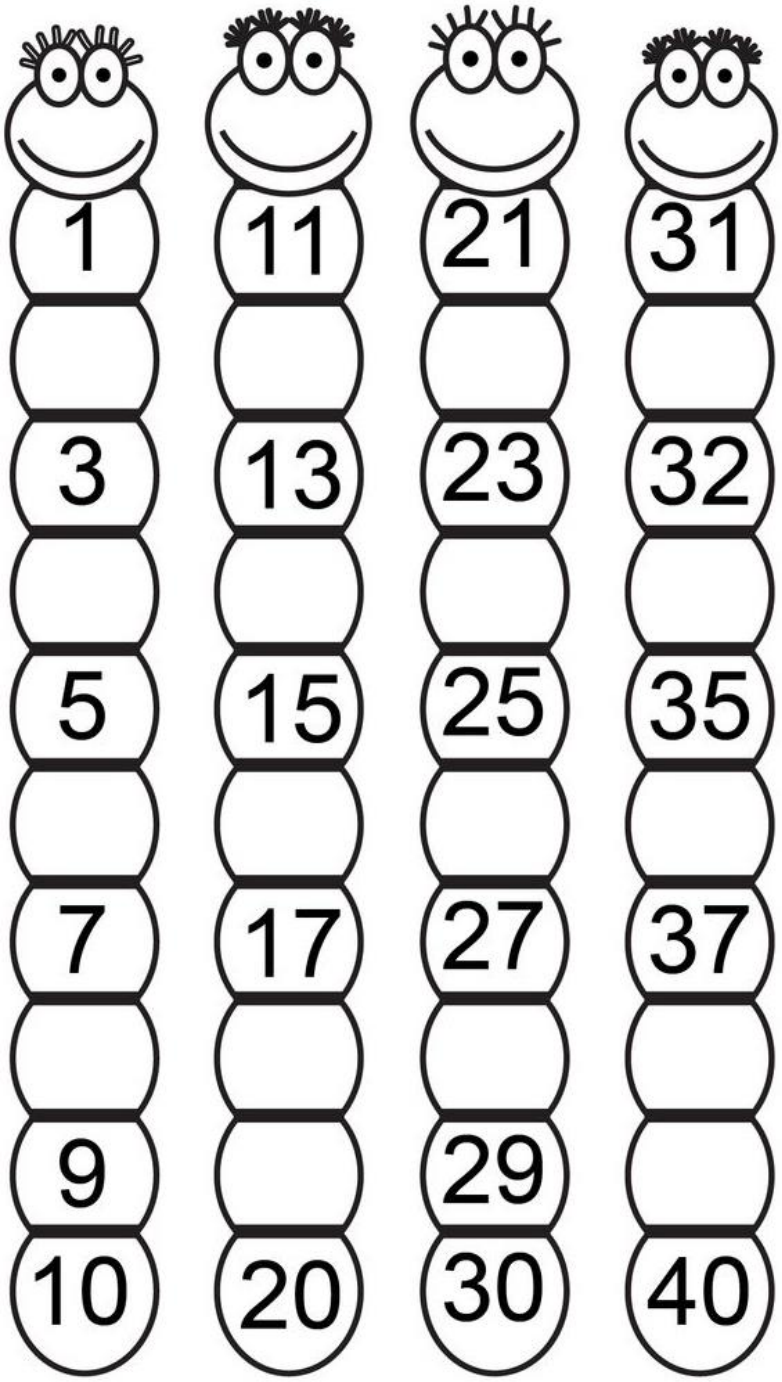

treinta y uno
treinta y dos
treinta y tres
treinta y cuatro
treinta y cinco
treinta y seis
treinta y siete
treinta y ocho
treinta y nueve

cuarenta

41 cuarenta y uno
42 cuarenta y dos
43 cuarenta y tres
44 cuarenta y cuatro

45 cuarenta y cinco
46 cuarenta y seis
47 cuarenta y siete
48 cuarenta y ocho
49 cuarenta y nueve

50 cincuenta

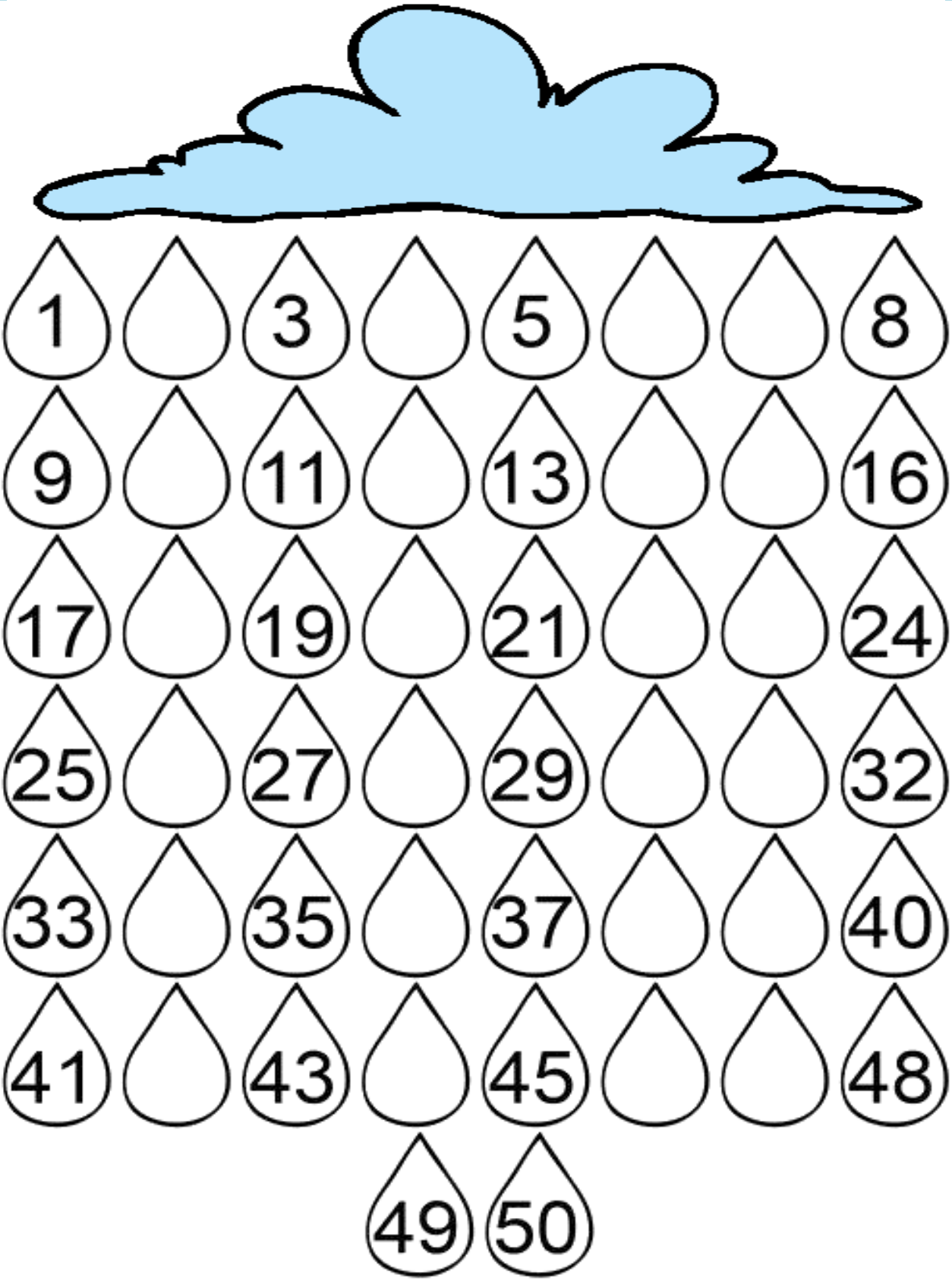

Completa los números que faltan en la secuencia.

Escribe el nombre de los siguientes números.

39 _____

41 _____

24 _____

13 _____

18 _____

30 _____

27 _____

45 _____

33 _____

Tres _____

Quince _____

Veintidós _____

Cuarenta y uno _____

Noción de conjuntos

Conjunto: es un grupo o asociación de personas, animales o cosas.

Ejemplo:

- **Figuras geométricas**

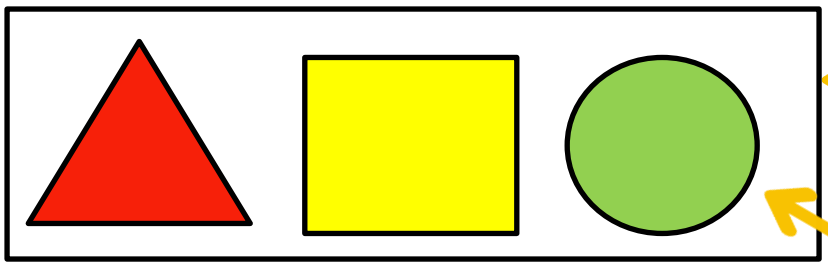

Diagrama de Venn

F =

Nombre

Elementos

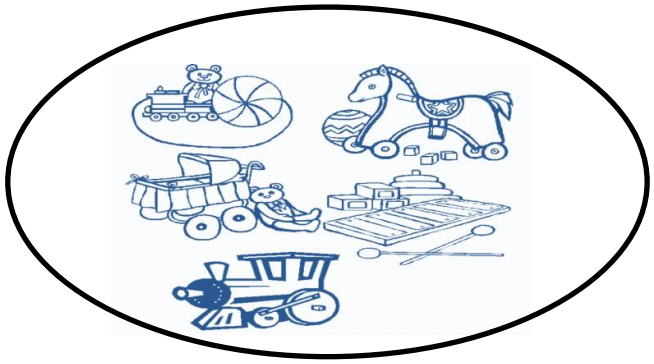

- **Juguetes**

J =

Actividades

1.

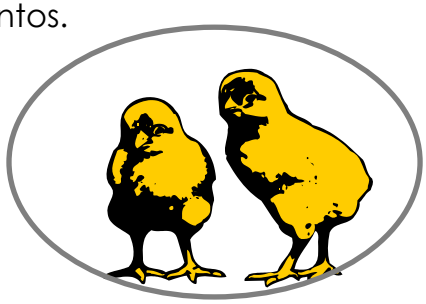

Nombra cada uno de los siguientes conjuntos. Dibuja los diagramas y describe sus elementos.

A =

Pollitos

_____ =

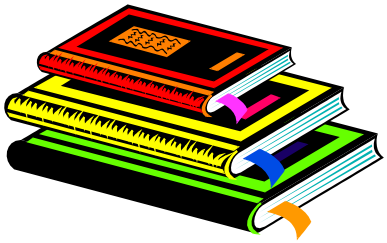

____ =

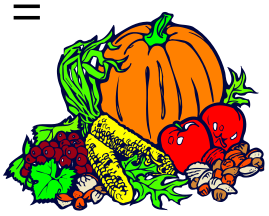

____ =

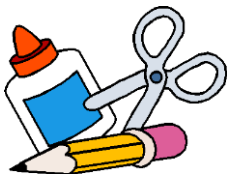

____ =

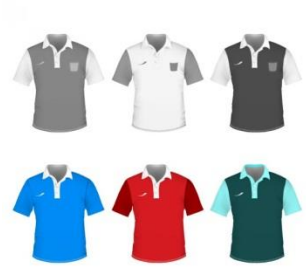

2. Observa lo que te rodea. Ilustra y forma conjuntos en los siguientes espacios.

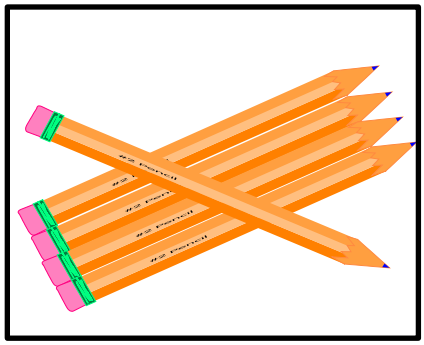

H =

lápices

____ =

____ =

Pertenencia y no pertenencia

Un elemento pertenece a un conjunto si forma parte de él, para indicarlo se usa el signo **E.** Cuando no pertenece se usa $\not{E}$

Ejemplo:

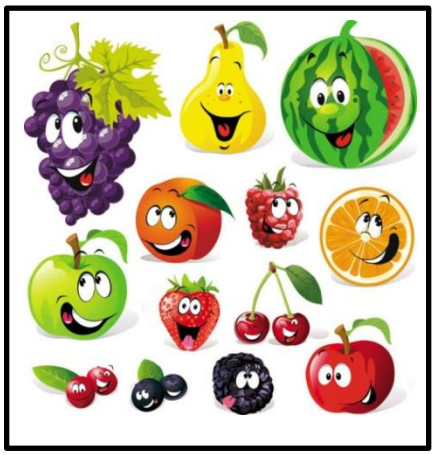

F =

Decimos que:

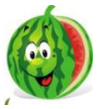

Pertenece al conjunto F

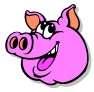

no pertenece al conjunto F

Se representa:

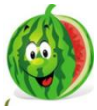

E F

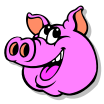

$\not{E}$ F

1. Practica E ó $\not{E}$:

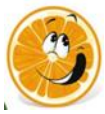

E F

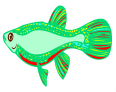

_____ F

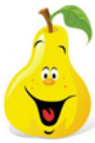

_____ F

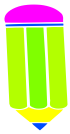

_____ F

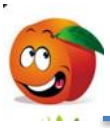

_____ F

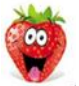

_____ F

Actividades

2. Observa los conjuntos.

A =

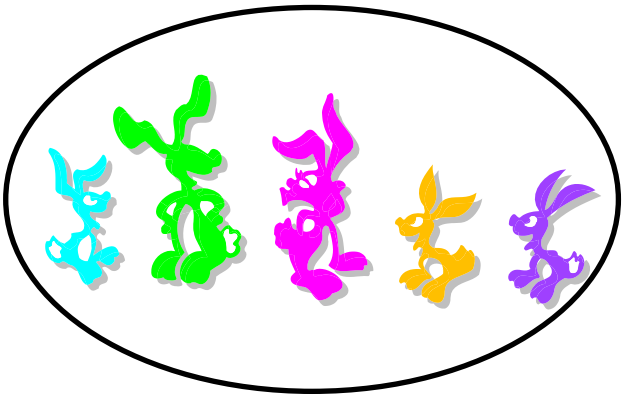

B =

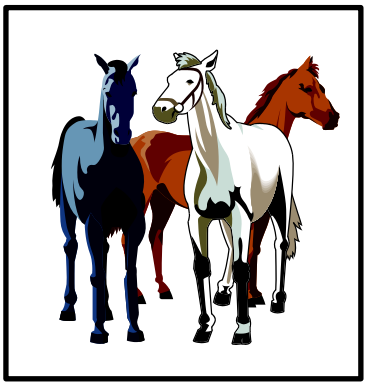

3. Escribe según corresponda E ó Ɛ :

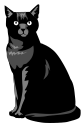 _____ A

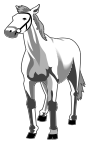 _____ A

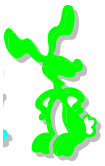 _____ A

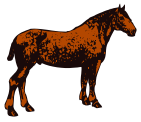 _____ A

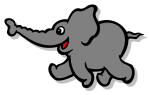 _____ A

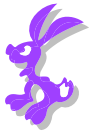 _____ A

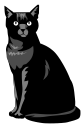 _____ B

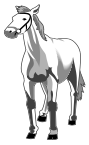 _____ B

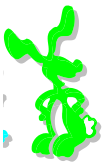 _____ B

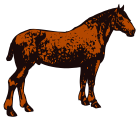 _____ B

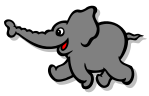 _____ B

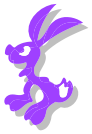 _____ B

Conjuntos iguales

Dos conjuntos son iguales si tienen los mismos elementos.

Se representa **=** y cuando no es igual **≠**

Ejemplo:

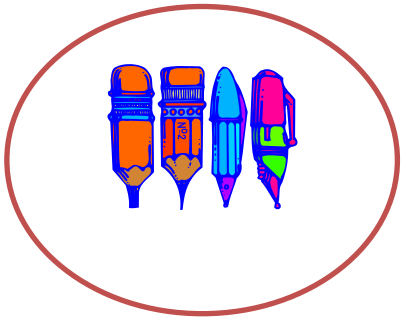

O **=**

=

U **=**

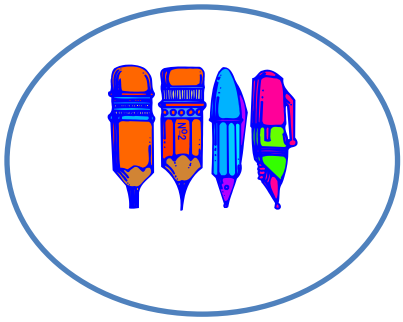

E **=**

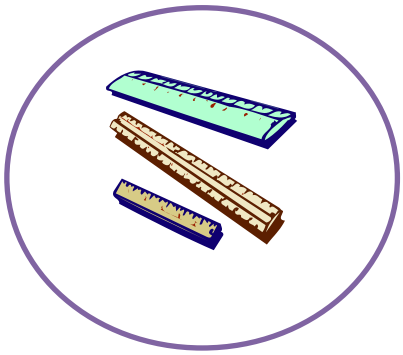

≠

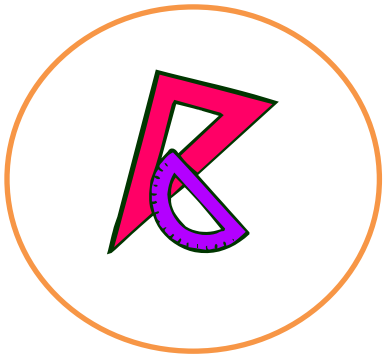

I **=**

1. Compara los siguientes conjuntos. Escribe **=** ó **≠**

P =

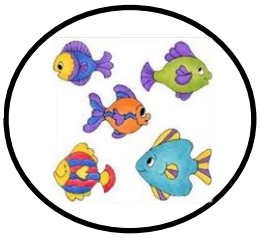

U =

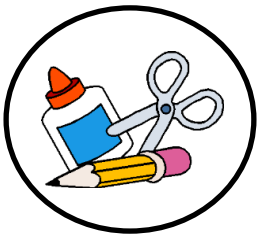

M =

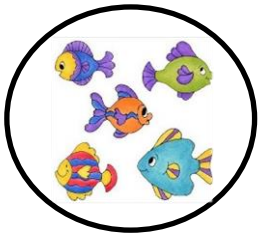

P _____ **U** **P** _____ **M** **U** _____ **M**

Actividades

1. Compara los siguientes conjuntos. Escribe **=** ó **≠**
Colorea únicamente los conjuntos iguales.

A=

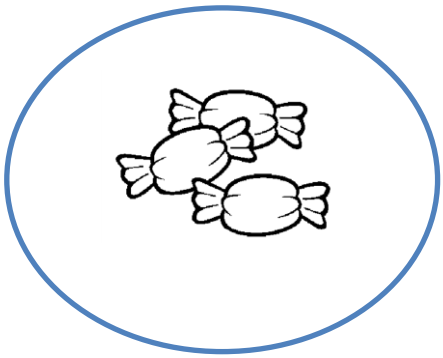

B=

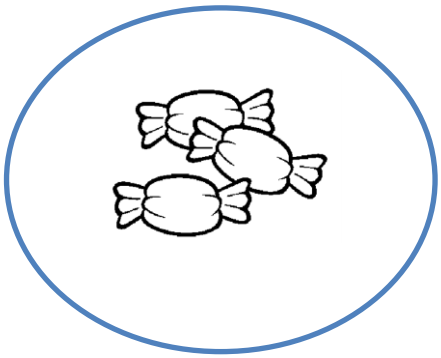

A ____ B

D=

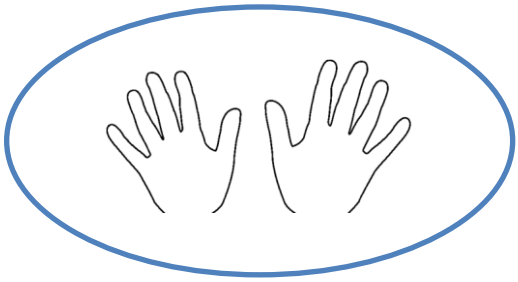

E=

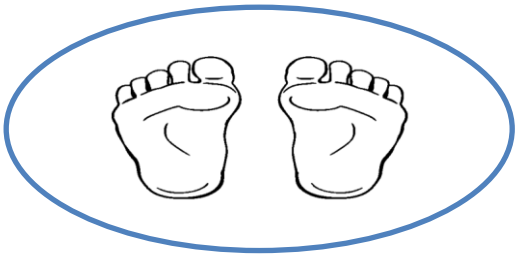

D ____ E

O=

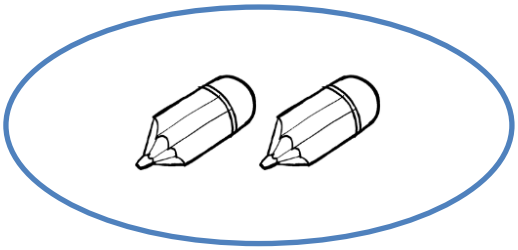

M=

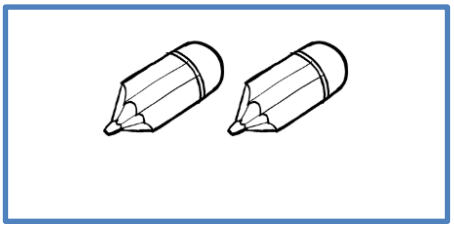

O ____ M

En el cuaderno: Ilustra en el cuaderno un ejemplo de "***conjuntos iguales***" y uno de "***conjuntos no iguales***".

SEMANA 8

Clases de Conjuntos

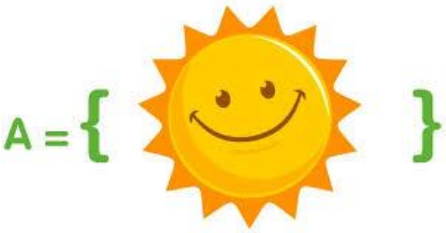

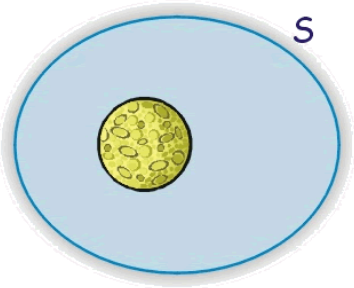

CONJUNTO UNITARIO
Es el que tiene un elemento.

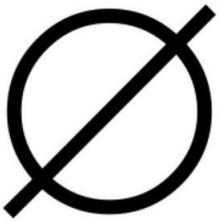

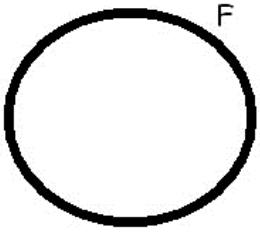

CONJUNTO VACIO
Es el que carece de elementos o de veracidad.

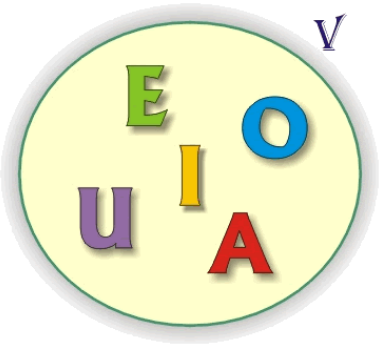

CONJUNTO FINITO
Cuando su número de elementos es limitado o si se puede contar. Si tiene fin.

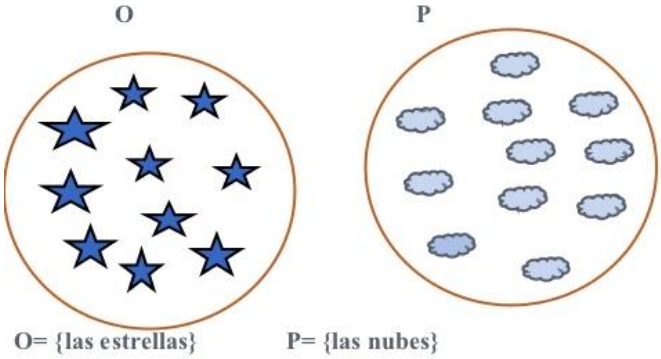

CONJUNTO INFINITO
Cuando su número de elementos es Ilimitado o NO se puede contar. No tiene fin.

Ejemplifica en el cuaderno las clases de conjuntos.

Actividades

Escribe la cantidad de elementos de cada conjunto.

Forma conjuntos en el cuaderno con imágenes de las letras que aprendiste en esta unidad. Observa los ejemplos.

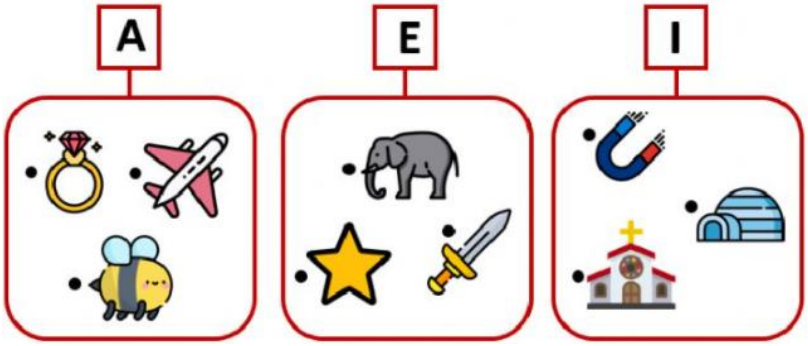

Escribe el número de elementos de cada conjunto. Colorea

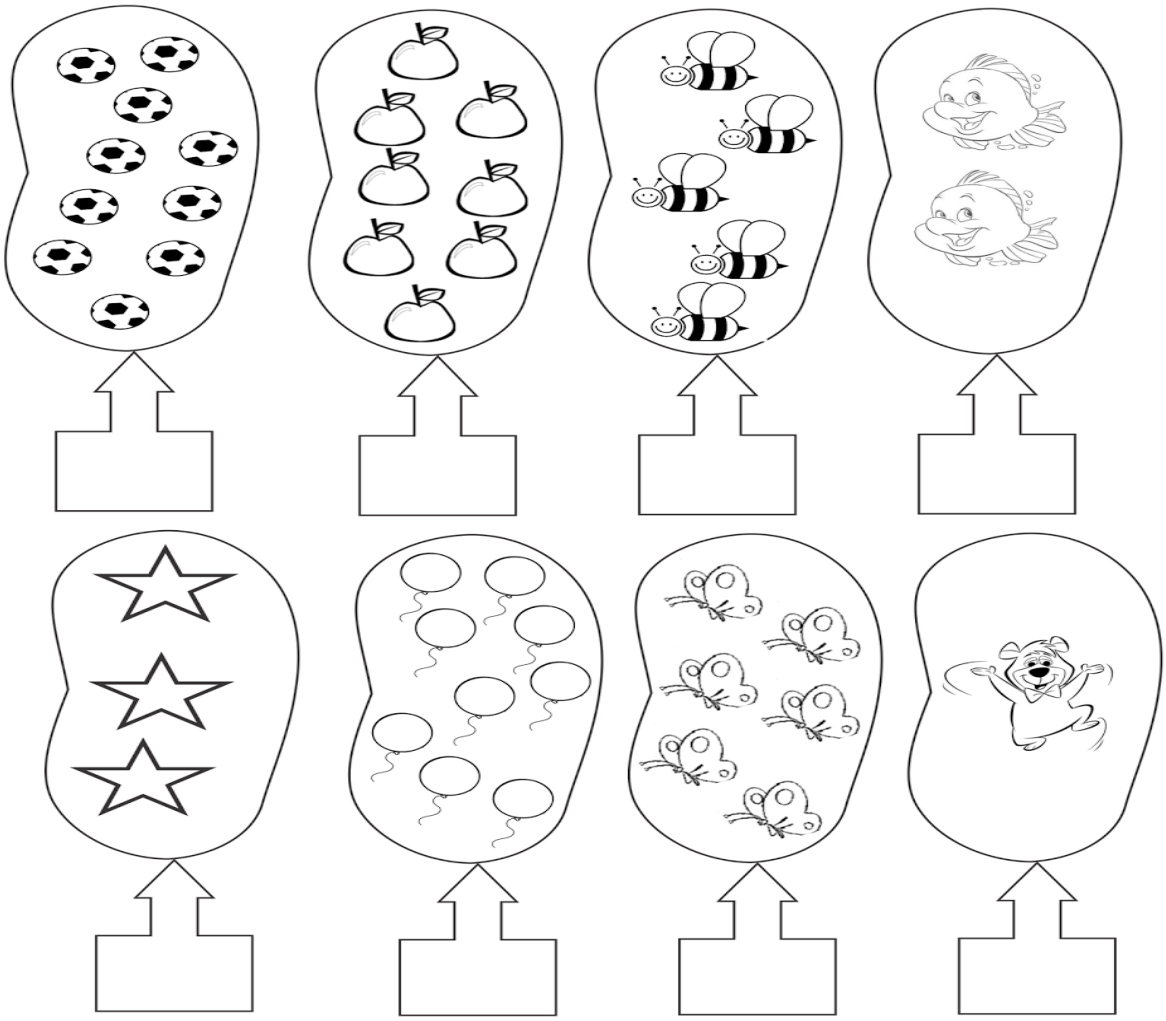

Completa la cantidad de elementos que te indica cada conjunto. Colorea.

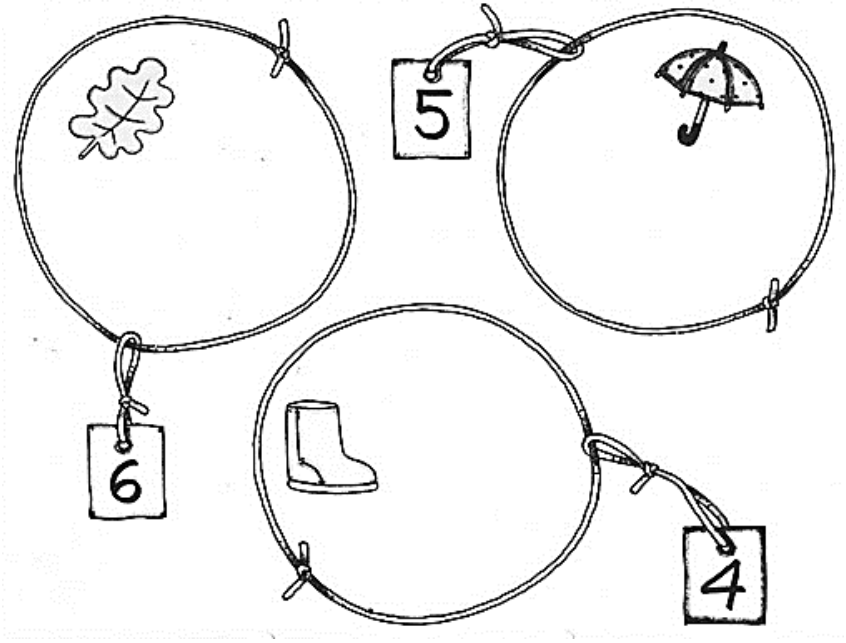